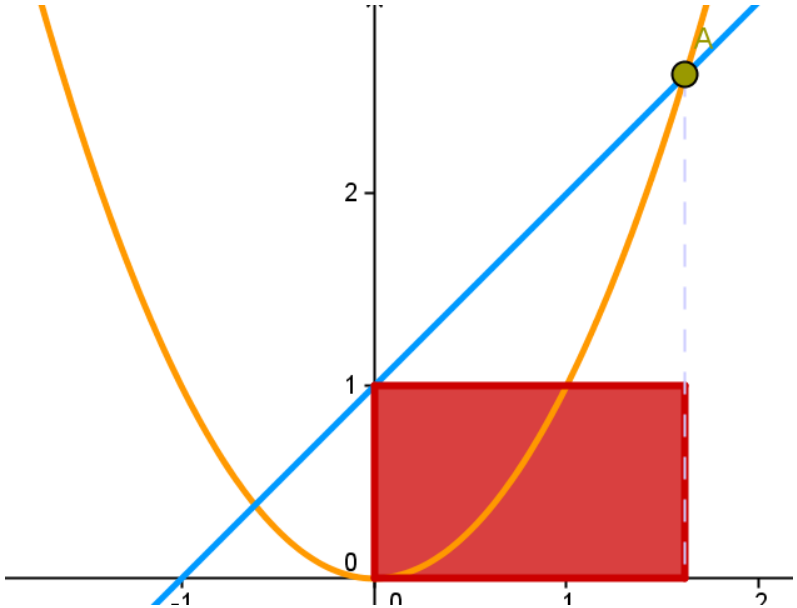

Proporciones notables en geometría

Ricardo Alonso Liarte
IES Salvador Victoria

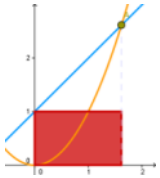

Proporción

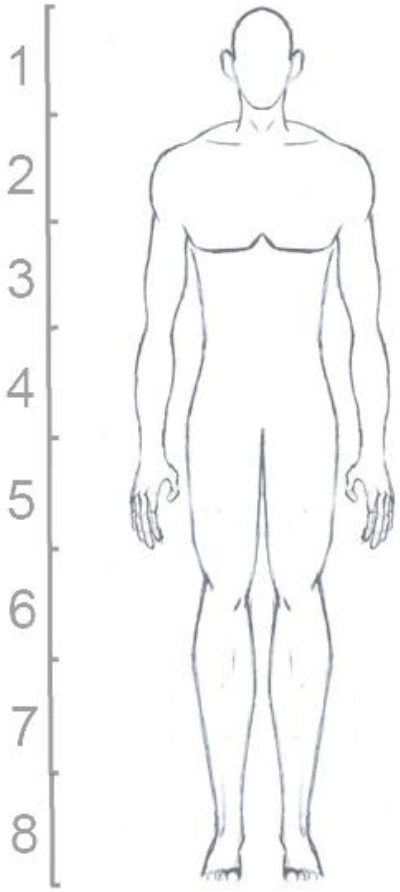

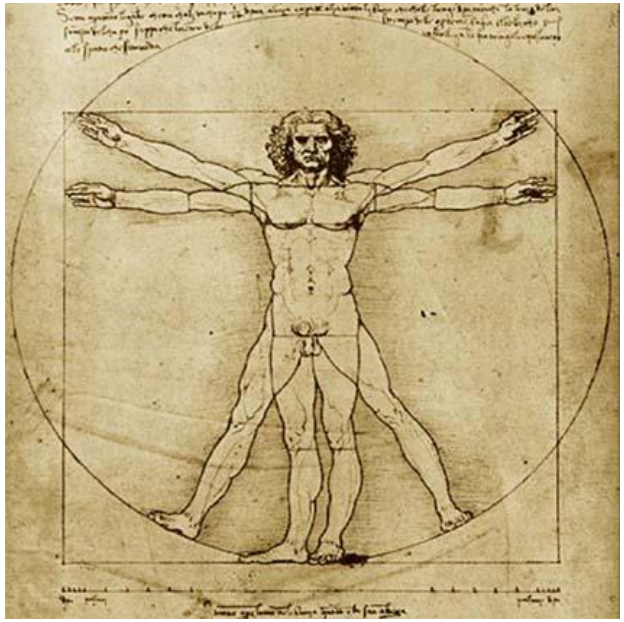

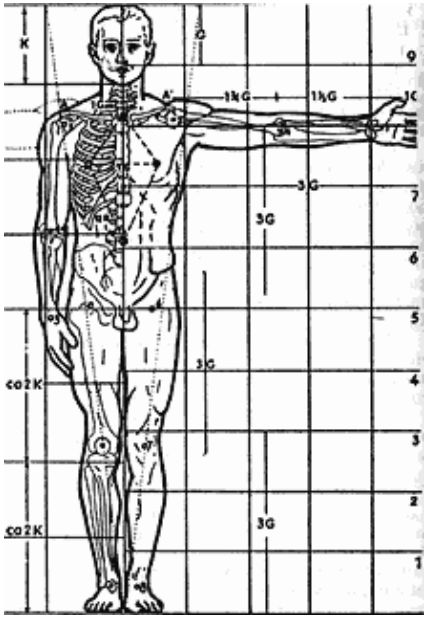

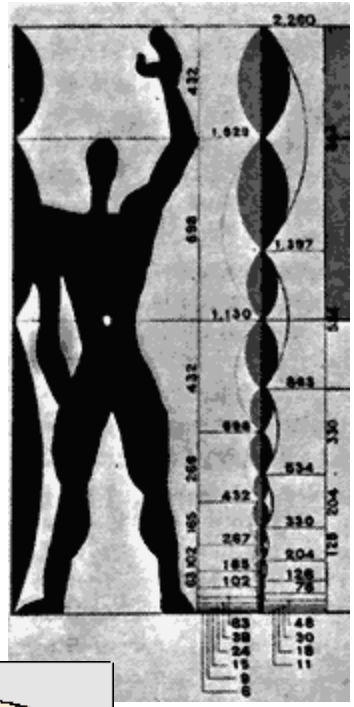

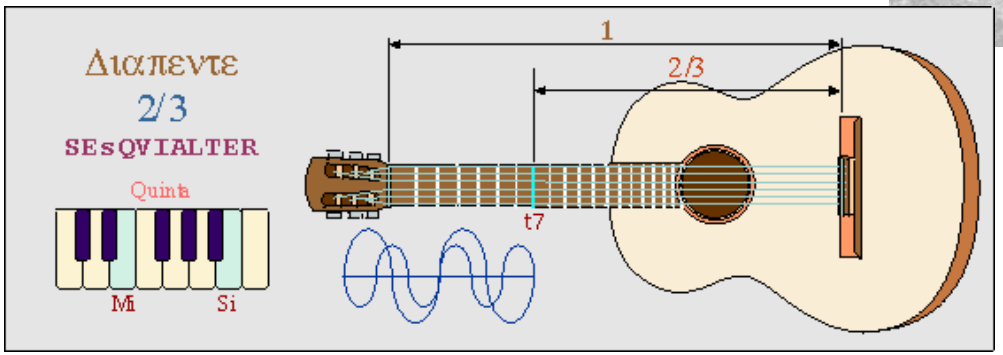

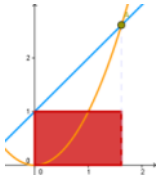

Proporción

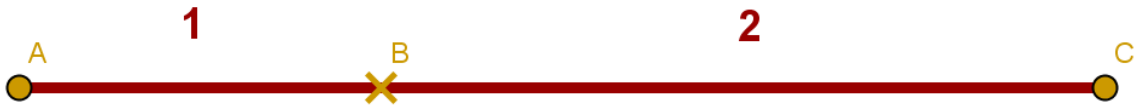

En Geometría el elemento más sencillo al que se puede aplicar el concepto de proporción es el **segmento**, dividiéndolo en dos partes. La proporción que aparece es el resultado de dividir las longitudes de ambas.

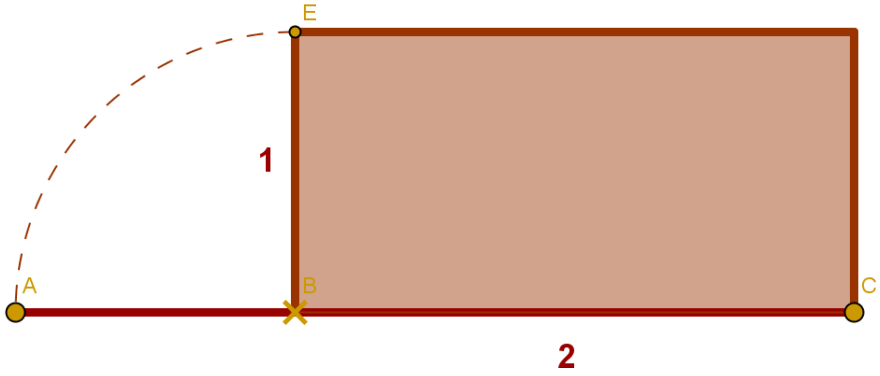

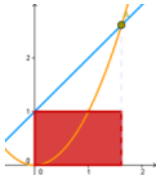

Si construimos un rectángulo en el que cada lado mida como cada una de las partes en que se divide el segmento, tendremos entonces un rectángulo con dicha proporción.

Proporción

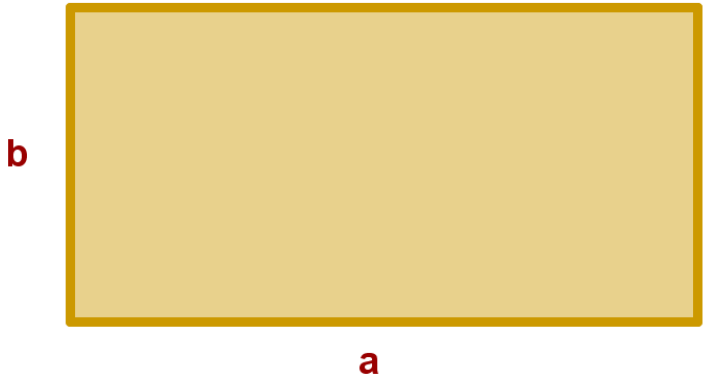

Dado un rectángulo de lados a y b, llamamos proporción (o módulo) del rectángulo al cociente entre el lado mayor y el lado menor.

$$p(a,b) = \frac{\max(a,b)}{\min(a,b)}$$

$$p(a,b) \geq 1$$

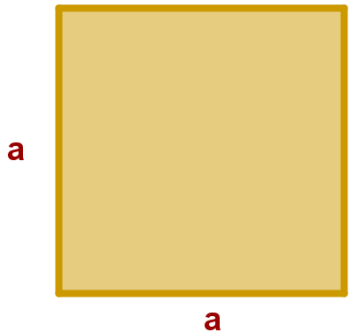

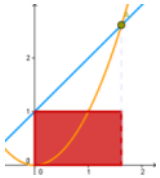

En el caso de ser 1, estamos ante el cuadrado

Proporción

Además $$p(ta,tb) = p(a,b) \qquad \forall t > 0$$

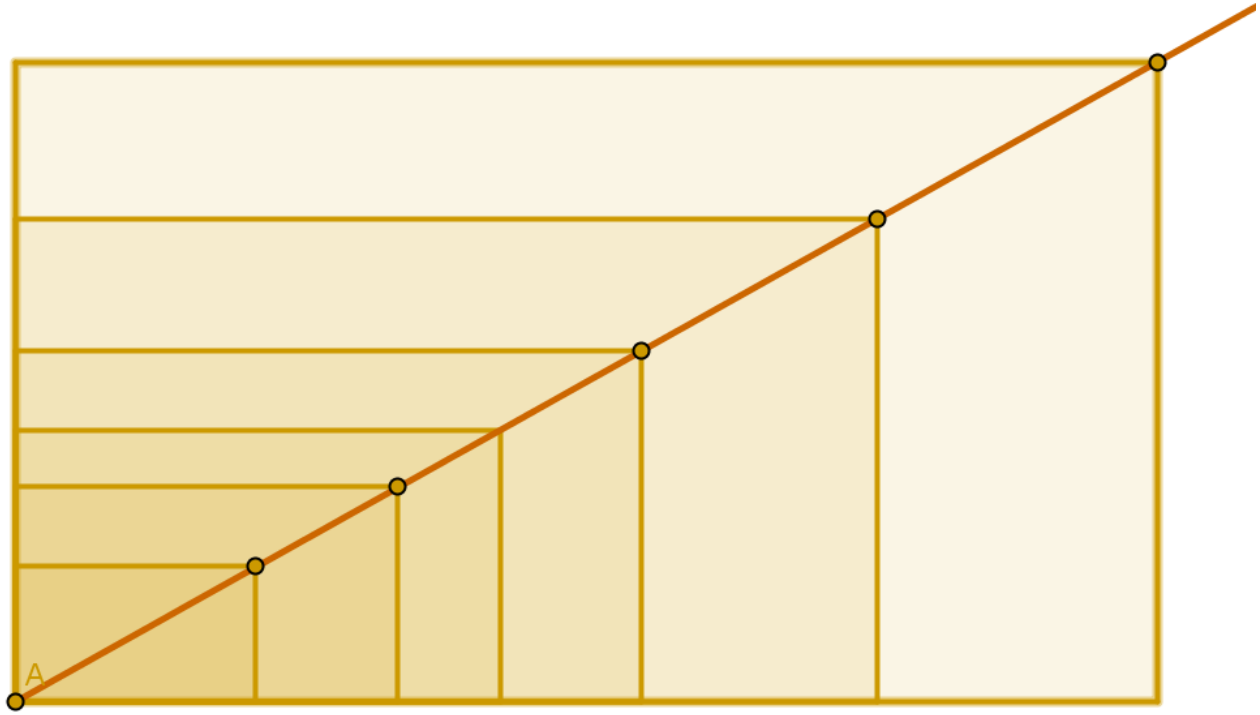

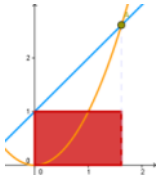

Es decir, la proporción se mantiene cuando los rectángulos son semejantes.

Compás de proporciones

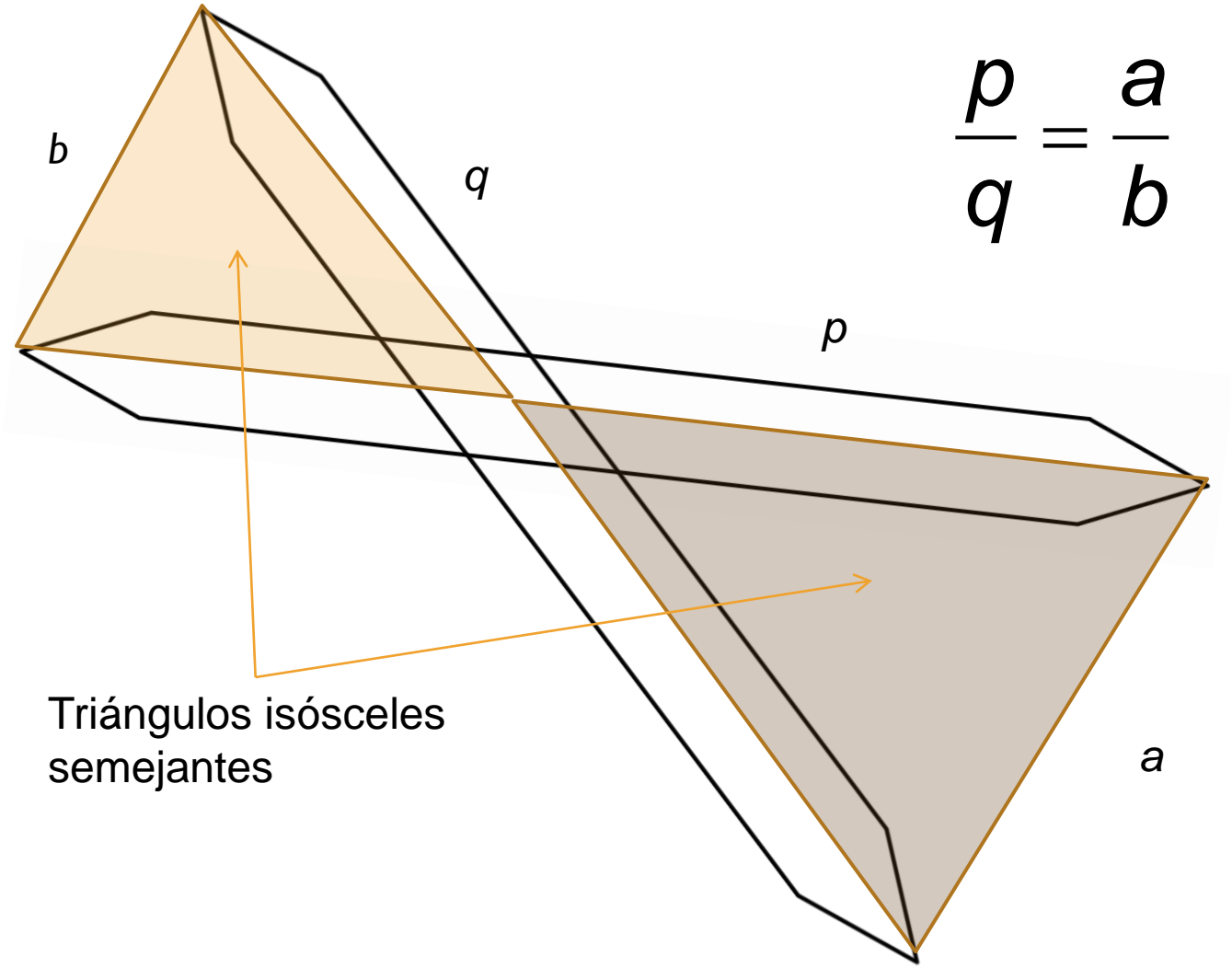

$$\frac{p}{q} = \frac{a}{b}$$

Tipos de proporciones

Hay dos tipos de proporción geométrica:

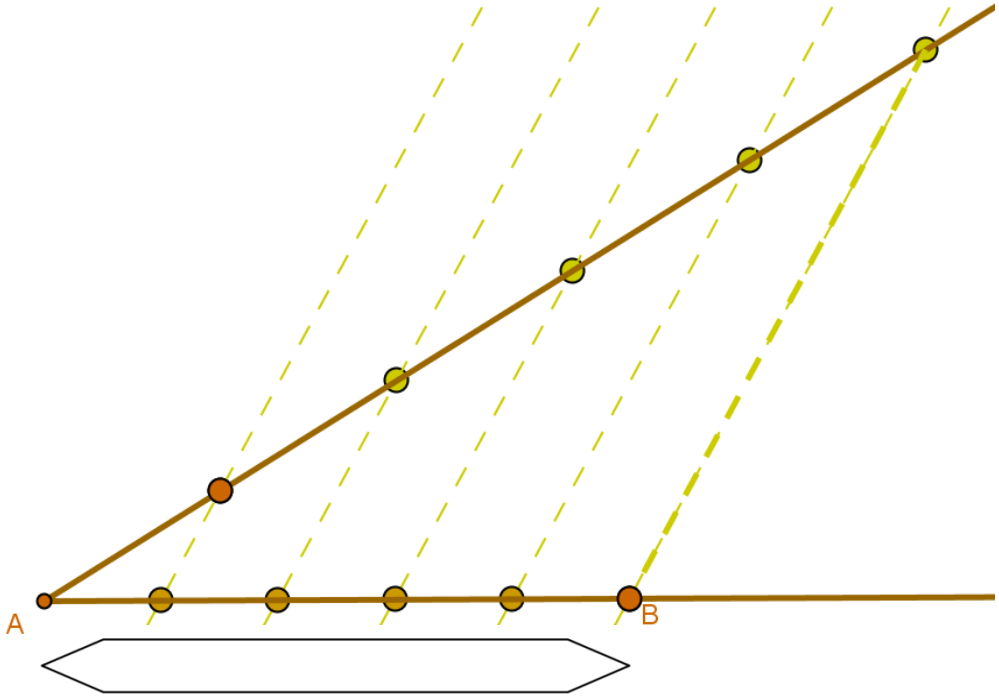

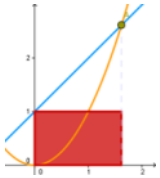

Proporción estática: La que establece entre dos elementos una razón simple, expresable como dos múltiplos de una unidad ó módulo: 3/2, 5/3, 5/4

Tipos de proporciones

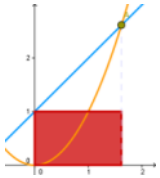

Proporción dinámica: La que relaciona dos valores por una razón inconmensurable.

Algunos ejemplos son los siguientes:

Proporción $\sqrt{n}$

Proporción cordobesa

Proporciones *metálicas*

Proporción √n

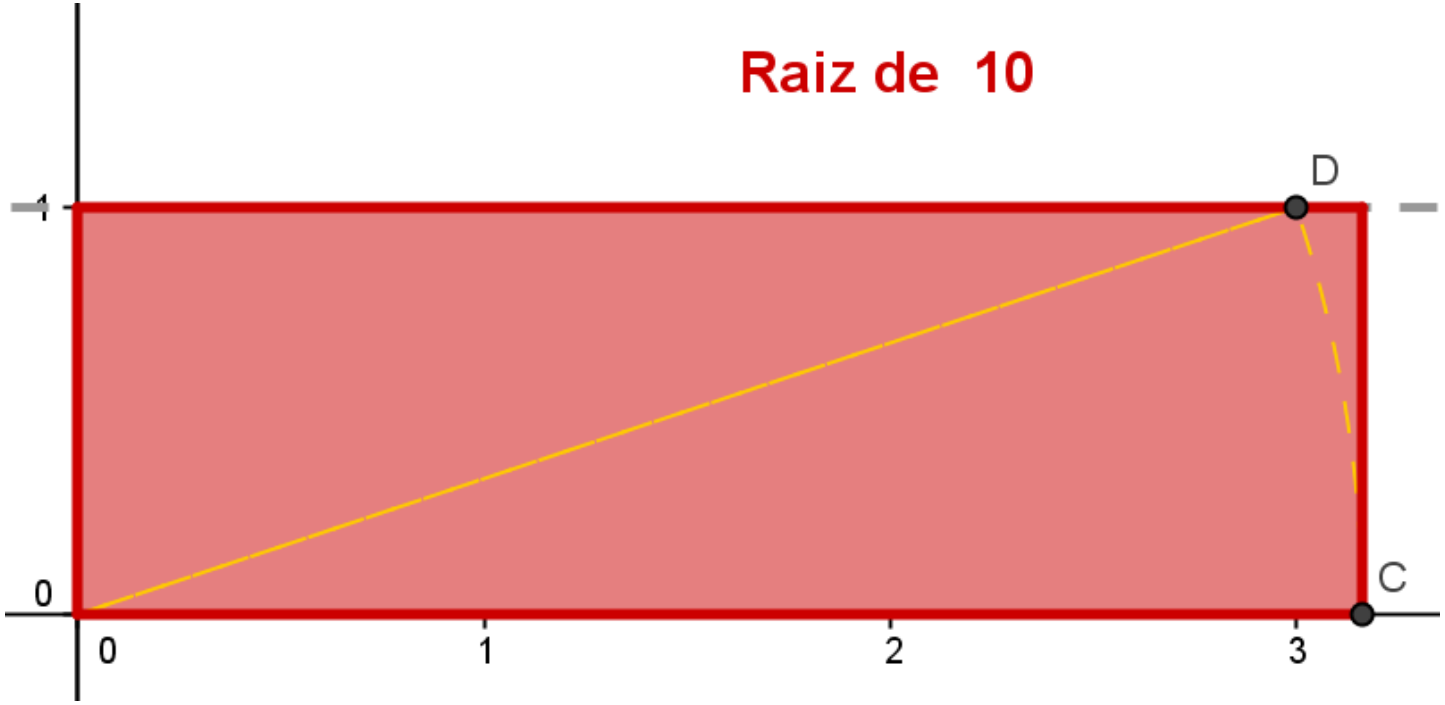

Son fáciles de construir con regla y compás utilizando como base matemática el teorema de Pitágoras

Proporción √n

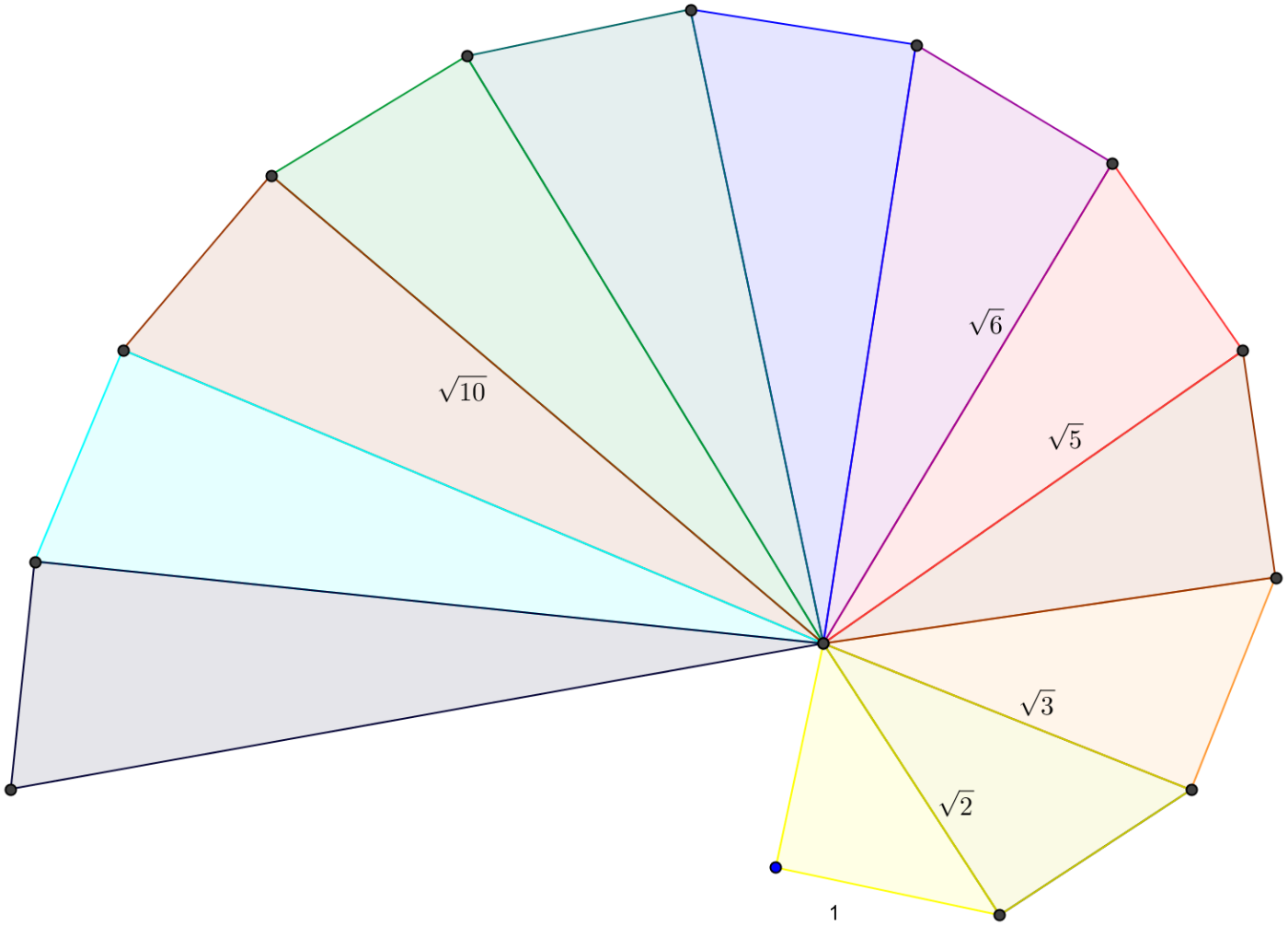

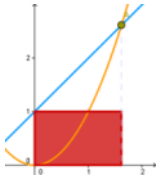

Proporción raíz de 2

$$\sqrt{2} = 1,4142135623730950488016887242096980785696718753769480731766797379907324784 62\ldots$$

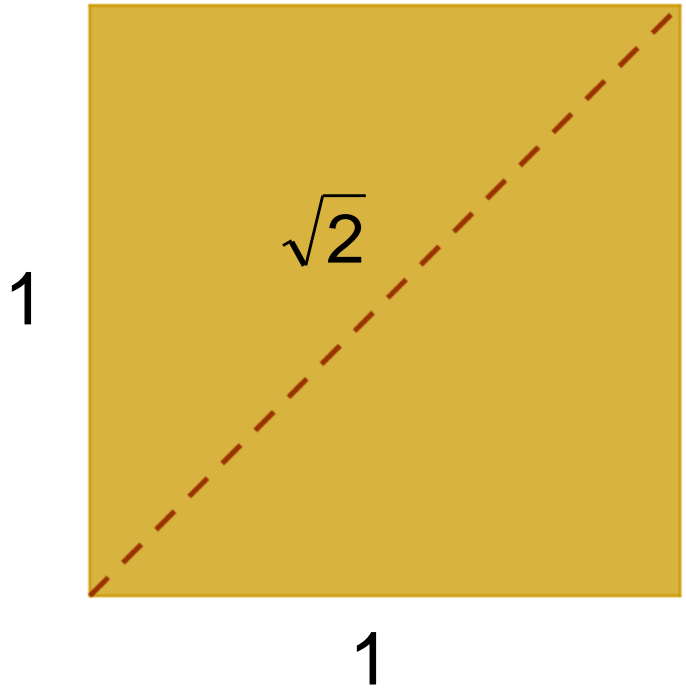

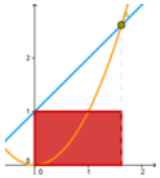

El caso más sencillo es el de raíz de 2, que representa la relación entre la diagonal de un cuadrado y el lado del mismo.

Proporción raíz de 2

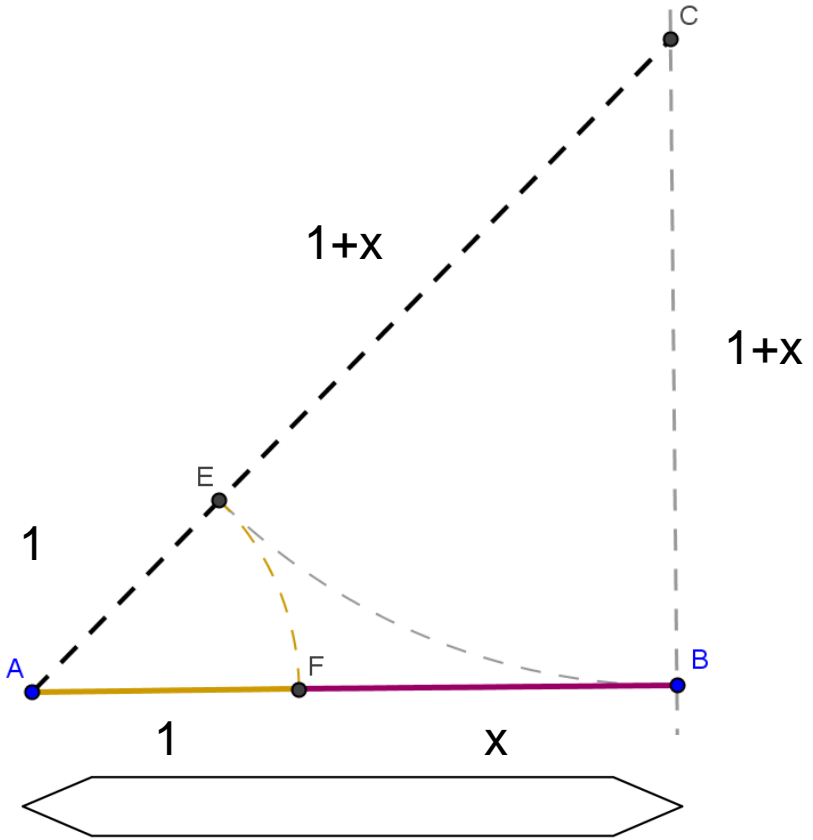

¿Cómo dividir un segmento en estas proporciones?

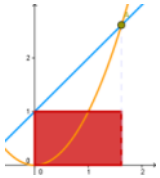

$$(1+x)^2+(1+x)^2=(2+x)^2$$

$$2+4x+2x^2=4+4x+x^2$$

$$x^2=2$$

$$x=\sqrt{2}$$

Proporción raíz de 2

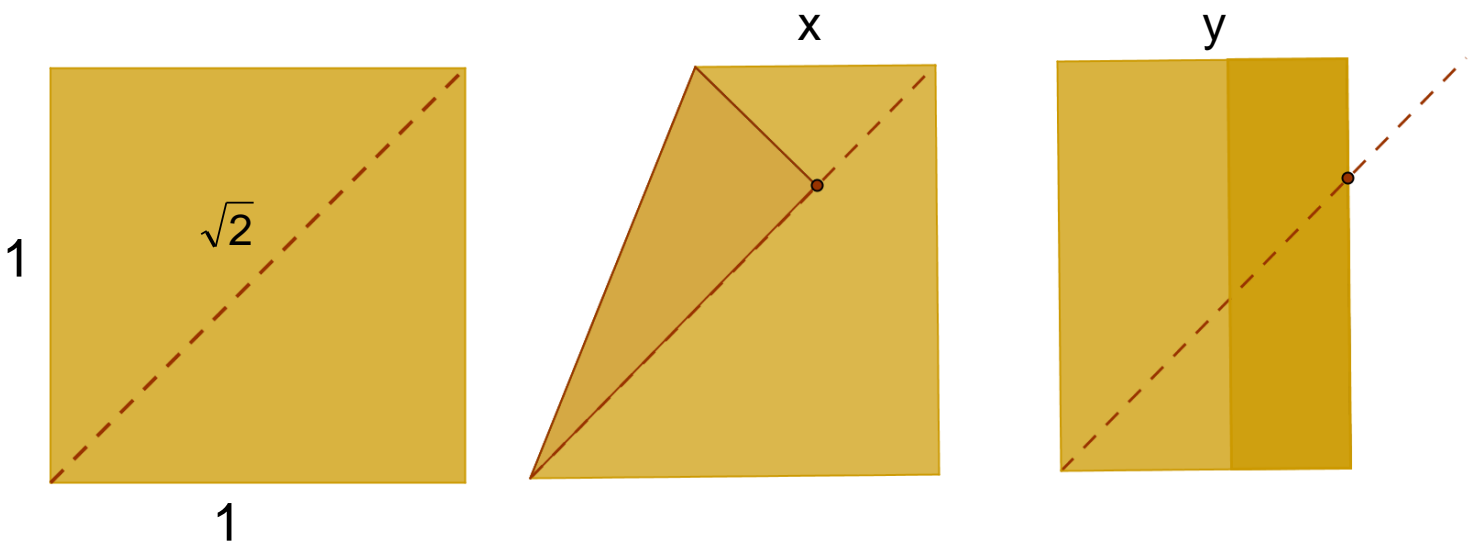

¿Cómo construir un rectángulo de estas proporciones?

$$x = 1 - (\sqrt{2} - 1) = 2 - \sqrt{2}$$

$$y = 1 - \frac{x}{2} = 1 - \frac{2 - \sqrt{2}}{2} = \frac{\sqrt{2}}{2}$$

La proporción es

$$\frac{1}{\sqrt{2}/2} = \frac{2}{\sqrt{2}} = \sqrt{2}$$

Proporción raíz de 2

COMPROBACIÓN DE QUE UN RECTÁNGULO TIENE PROPORCIÓN $\sqrt{2}$

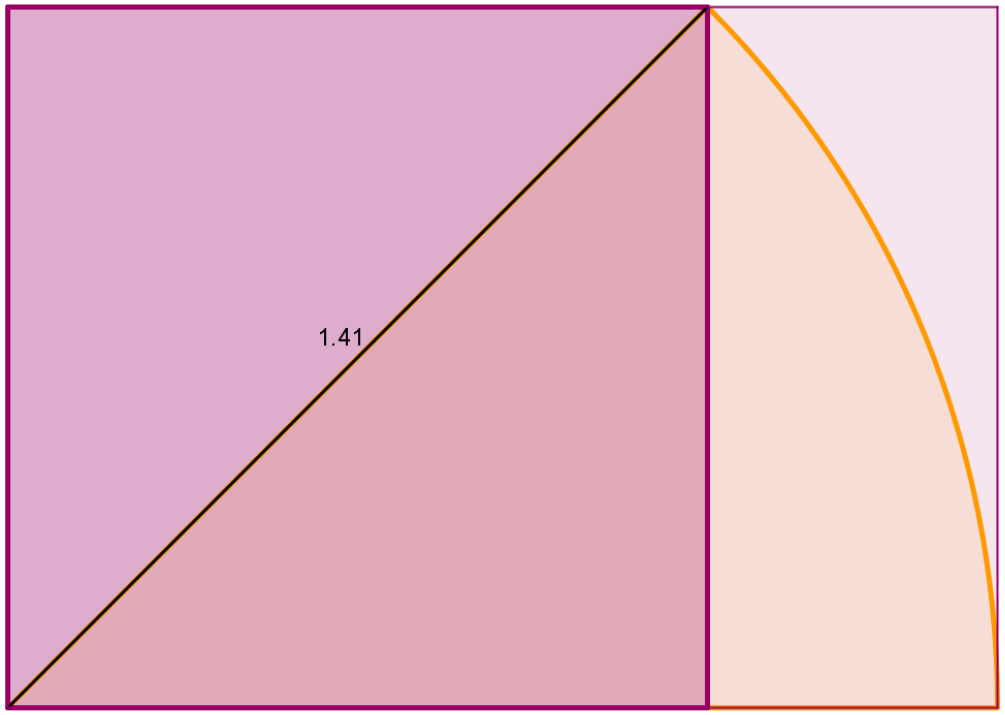

- [x] Dibujar el cuadrado más grande
- [x] Trazar la diagonal
- [x] Llevar la diagonal sobre el lado

Proporción raíz de 2

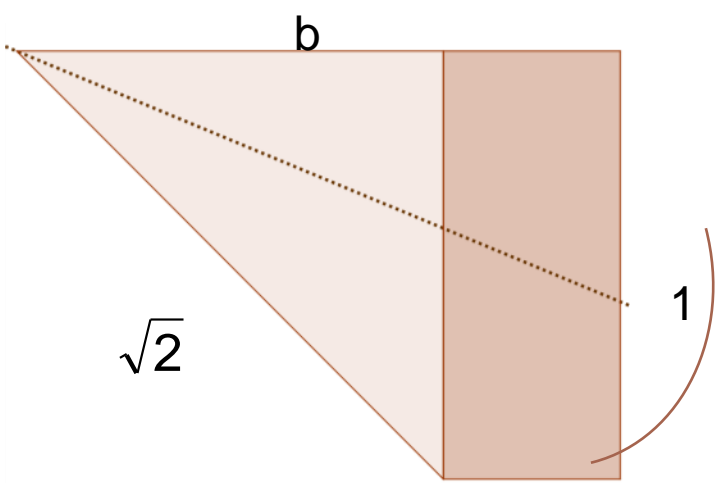

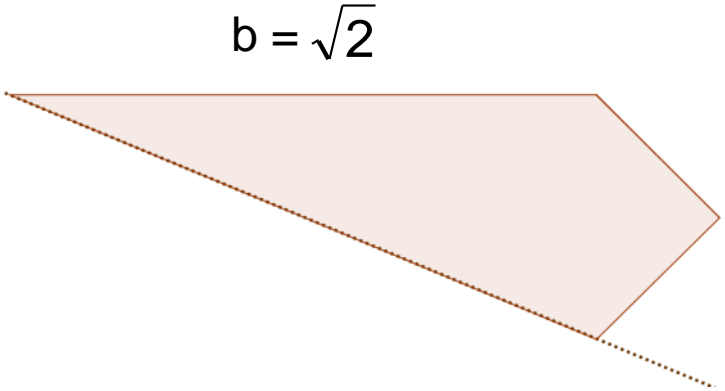

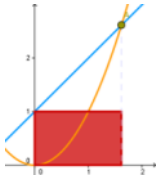

COMPROBACIÓN DE LA PROPORCIÓN DOBLANDO PAPEL

Proporción raíz de 2

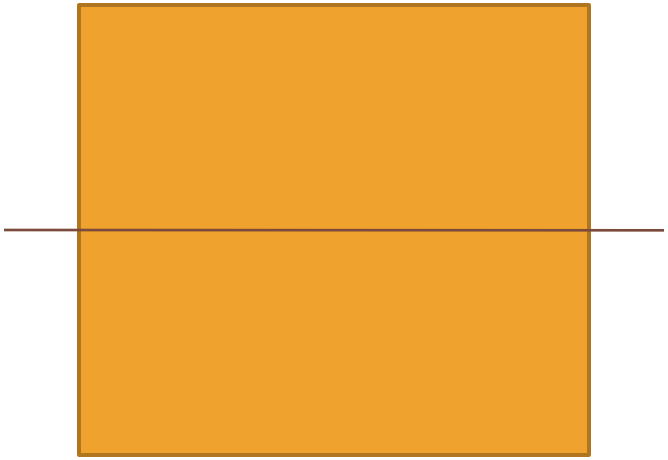

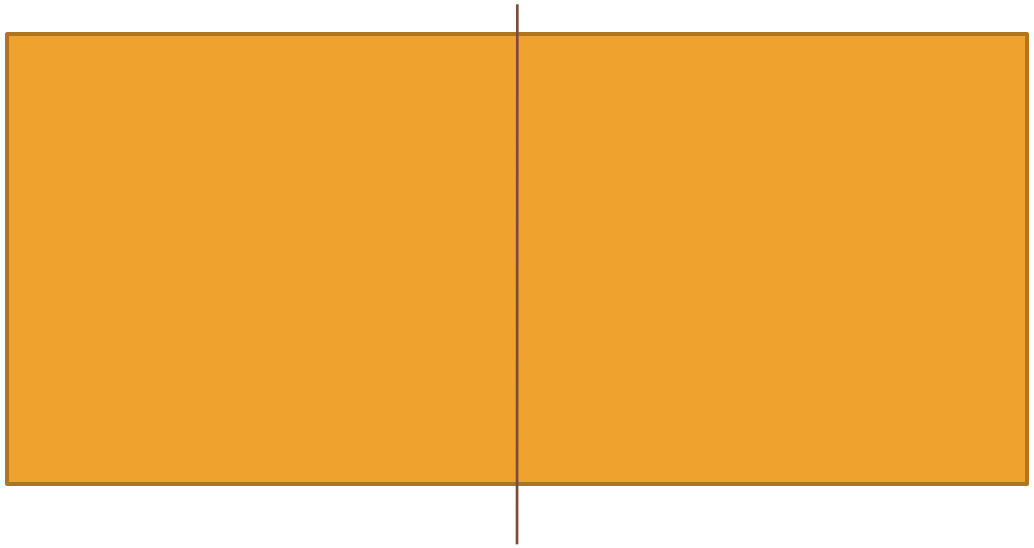

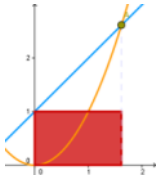

Es importante a nivel práctico porque resuelve el problema de la duplicación manteniendo las proporciones. Si dividimos un cuadrado en dos rectángulos iguales, está claro que éstas ya no mantienen la forma cuadrada.

Esto sucede en cualquier rectángulo estático.

Proporción raíz de 2

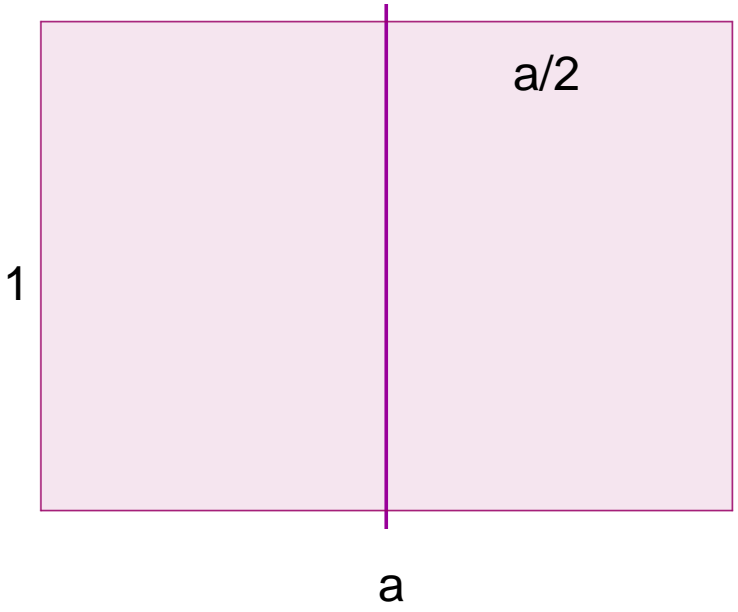

Sin embargo las dos mitades de un raíz de 2 tienen esta misma proporción.

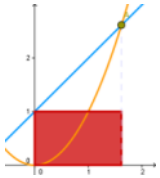

$$\frac{a}{1} = \frac{1}{a/2}$$

$$\frac{a^2}{2} = 1$$

$$a^2 = 2$$

$$a = \sqrt{2}$$

Proporción raíz de 2

La serie DIN-A ha normalizado los formatos de papel a partir de un rectángulo de un metro cuadrado de superficie con sus lados en proporción 1 a raíz de 2, que es el formato A0.

Dividiendo sucesivamente por la mitad ese rectángulo se van obteniendo los

formatos A1, A2, A3, A4…

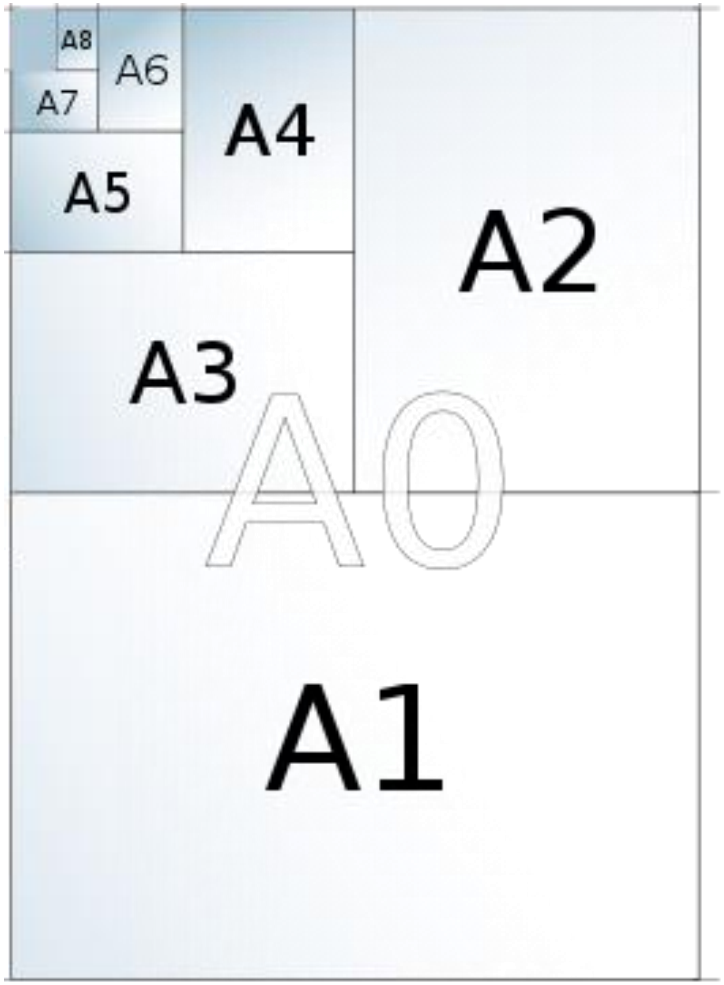

Imagen: Wikipedia

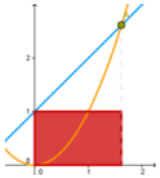

Proporción raíz de 2

Para hallar las dimensiones hay que resolver:

$$\begin{cases} a.b = 1 \\ b = \sqrt{2}a \end{cases}$$

$$\sqrt{2}a^2 = 1$$

$$a = \frac{1}{\sqrt[4]{2}} \qquad b = \frac{\sqrt{2}}{\sqrt[4]{2}} = \sqrt[4]{2}$$

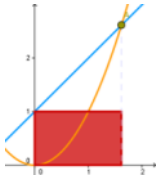

Tamaño	ancho	largo
DIN A0	84,1	118,9
DIN A1	59,4	84,1
DIN A2	42,0	59,4
DIN A3	29,7	42,0
DIN A4	21,0	29,7
DIN A5	14,8	21,0
Dimensiones en centímetros		

Proporción raíz de 3

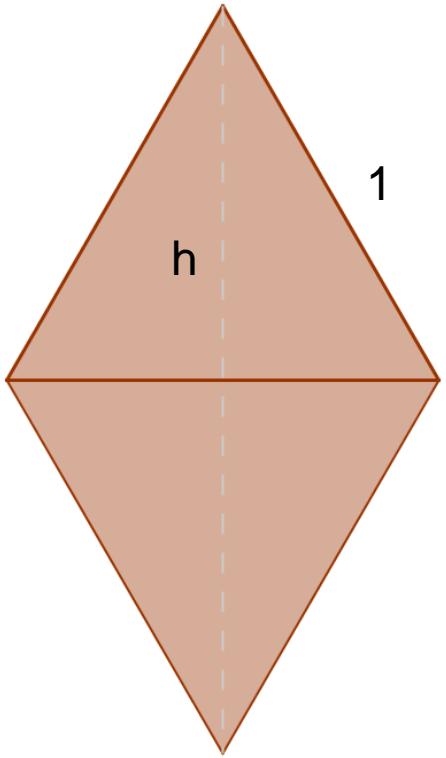

Partiendo de un triángulo equilátero

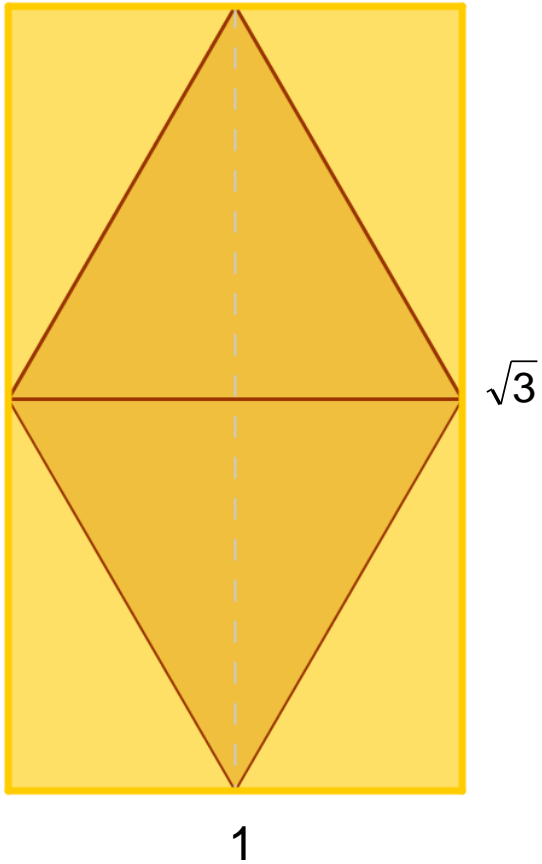

$$h^2 = 1 + \frac{1}{4} = \frac{3}{4}$$

$$h = \frac{\sqrt{3}}{2}$$

1,7320508075…

Proporción raíz de 3

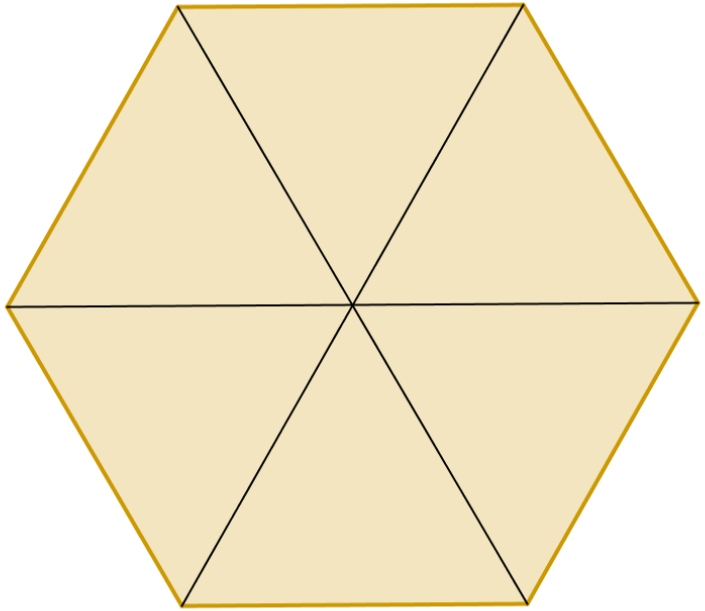

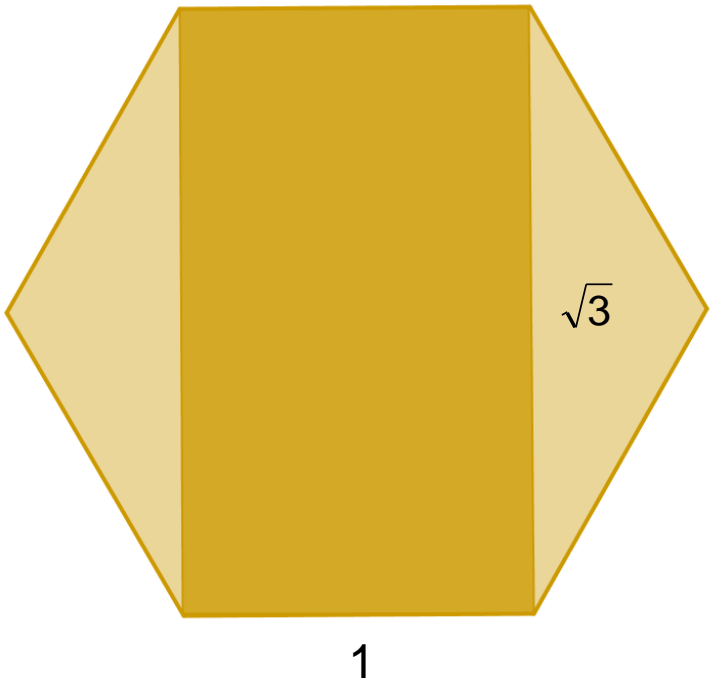

Proporción raíz de 3

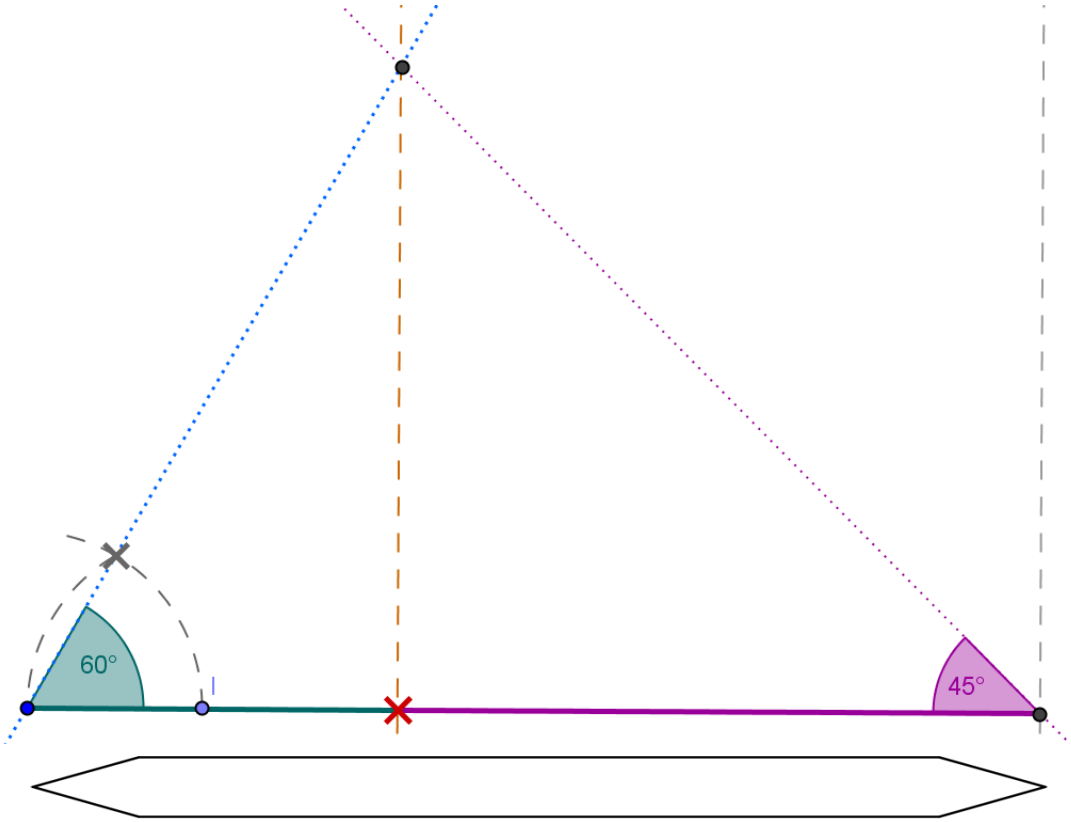

¿Cómo dividir un segmento en estas proporciones?

Proporción raíz de 3

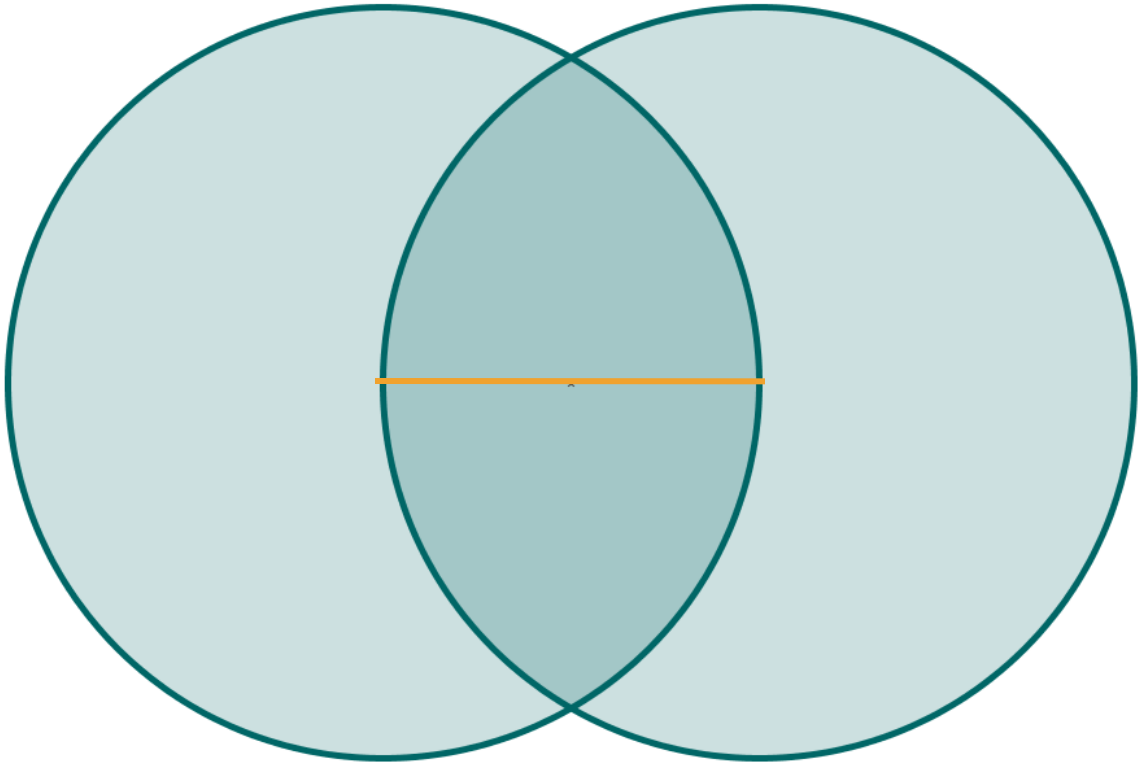

Vesica Piscis: Tomando como centro cada uno de los extremos de un segmento, se traza la circunferencia que pasa por el otro extremo.

Proporción raíz de 3

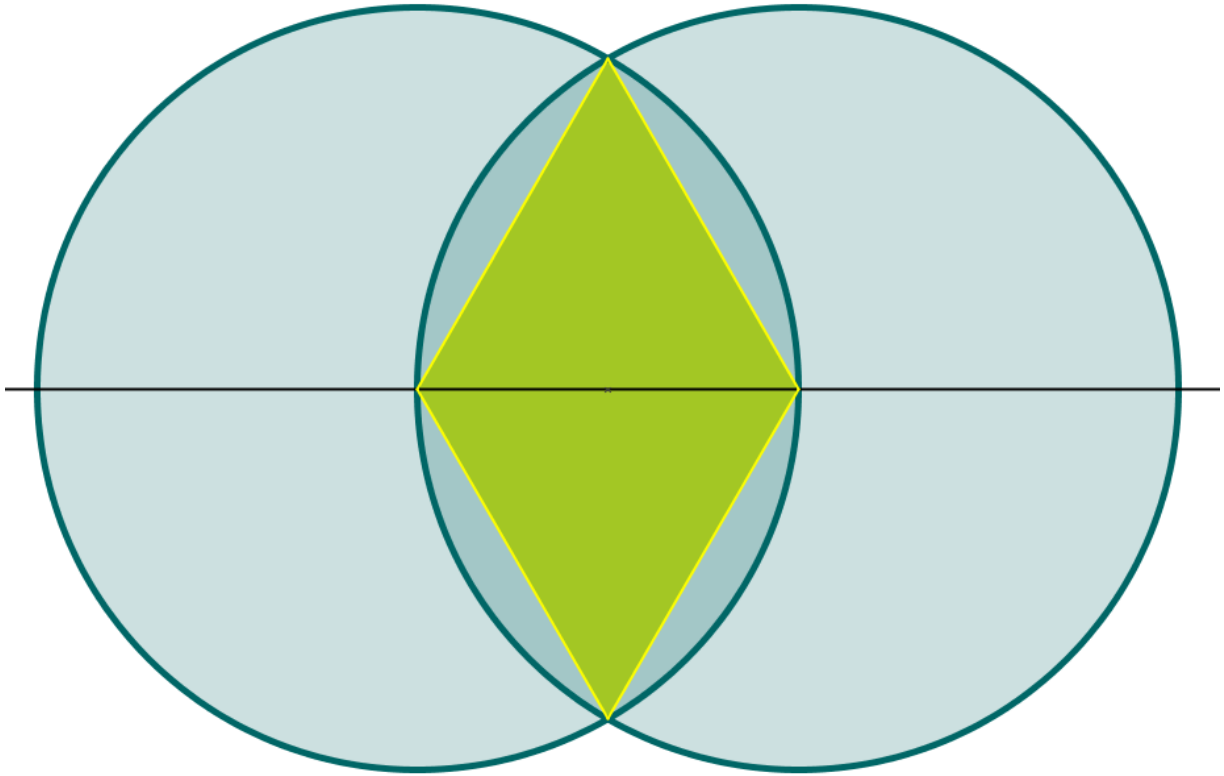

Vesica Piscis: Tomando como centro cada uno de los extremos de un segmento, se traza la circunferencia que pasa por el otro extremo.

Proporción raíz de 3

Vesica Piscis

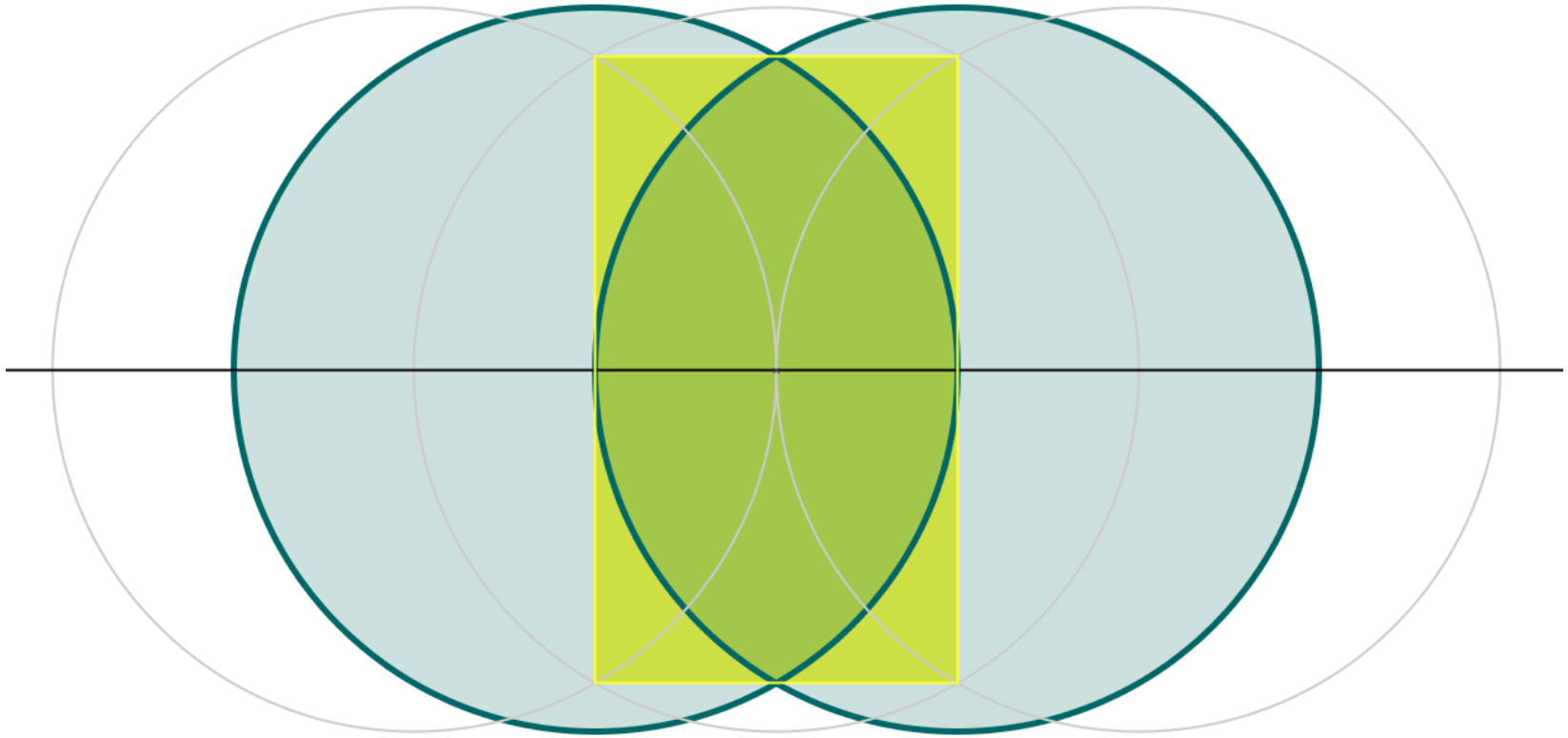

Proporción raíz de 3

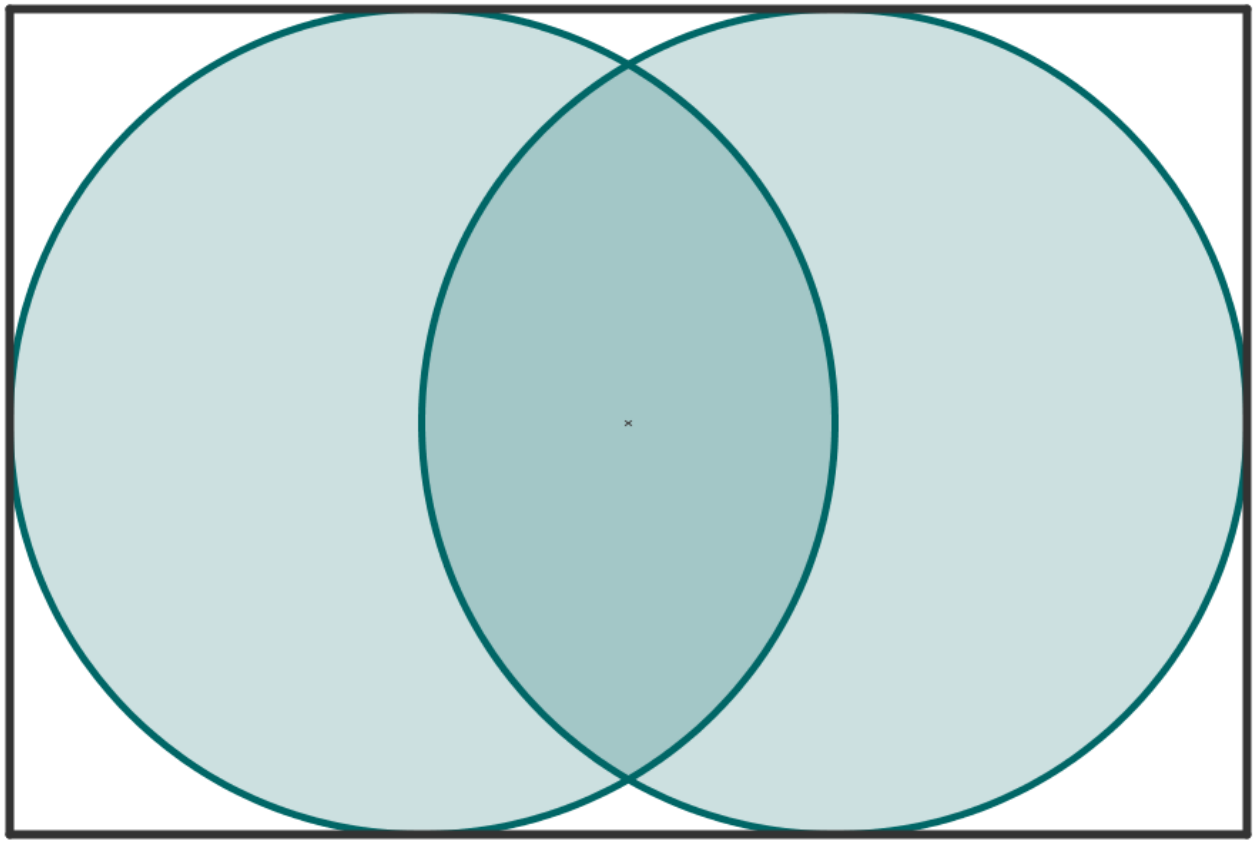

Vesica Piscis. El rectángulo en el que se encuadra tiene proporción 3/2.
Se le llama también rectángulo egipcio

Proporción raíz de 3

Vesica Piscis

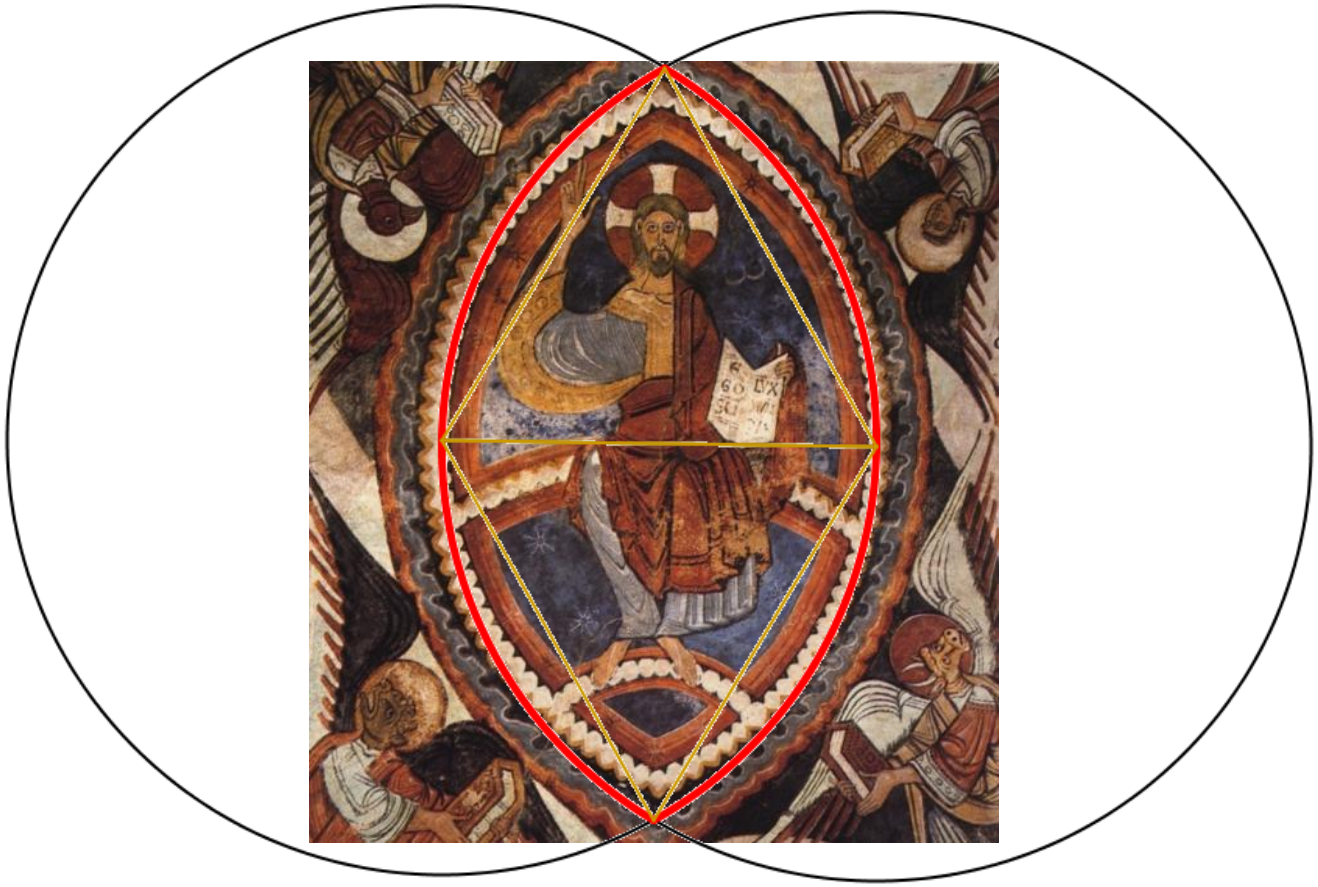

Pantócrator de San Isidoro de León

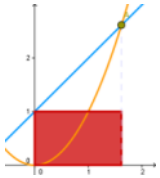

Proporción cordobesa

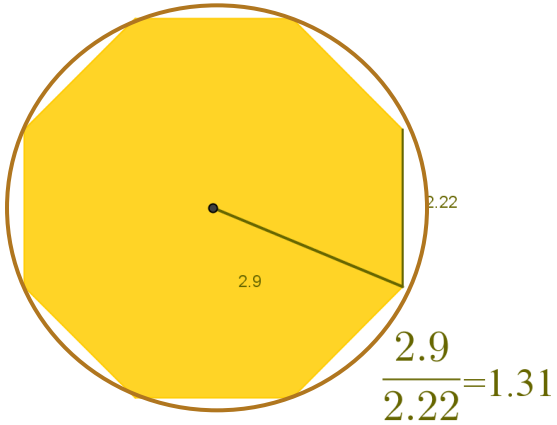

Es la relación que existe entre el radio de la circunferencia circunscrita a un octógono regular y el lado de éste.

Su valor es c = 1,306562964 ...

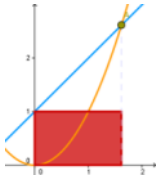

Concretamente, su valor exacto es $\dfrac{1}{\sqrt{2-\sqrt{2}}}$

$$\sqrt{2}.\cos 22^{o}30'$$

Proporción cordobesa

VALOR DE LA PROPORCIÓN CORDOBESA

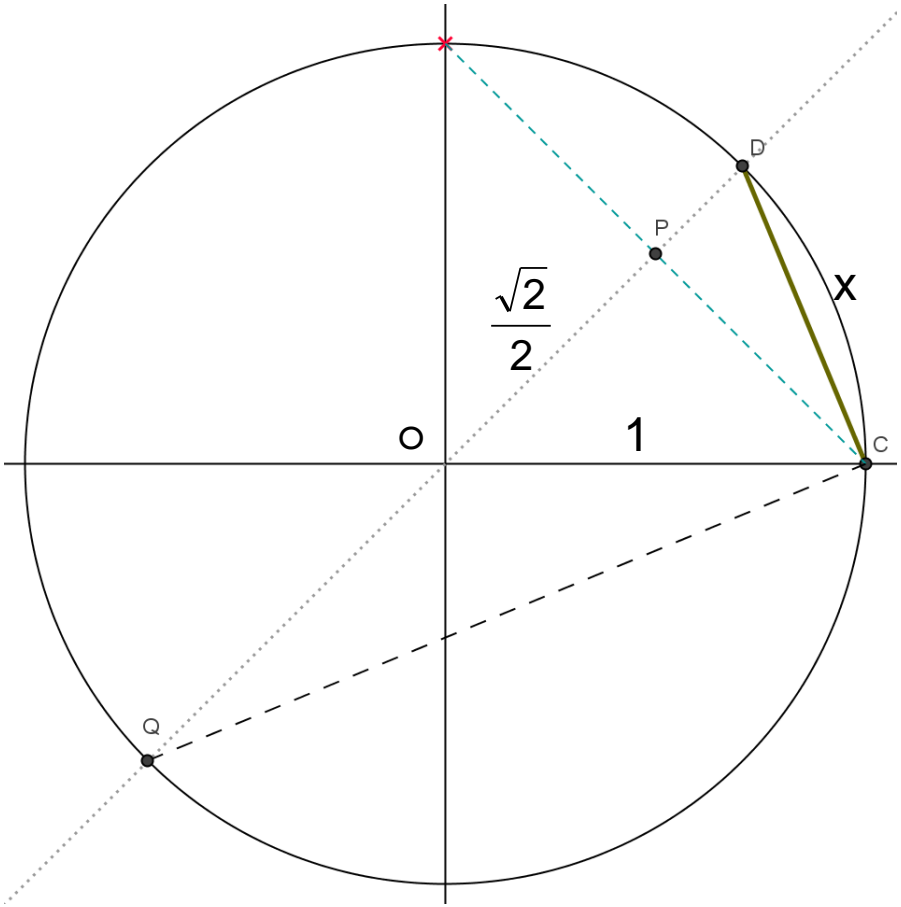

OPC es isósceles

QCD y CPD son semejantes

$$\frac{x}{2} = \frac{1 - \sqrt{2}/2}{x}$$

$$x^2 = 2 - \sqrt{2}$$

$$x = \sqrt{2 - \sqrt{2}}$$

$$\frac{\text{Radio}}{\text{Lado}} = \frac{1}{\sqrt{2 - \sqrt{2}}}$$

Proporción cordobesa

VALOR TRIGONOMÉTRICO DE LA PROPORCIÓN CORDOBESA

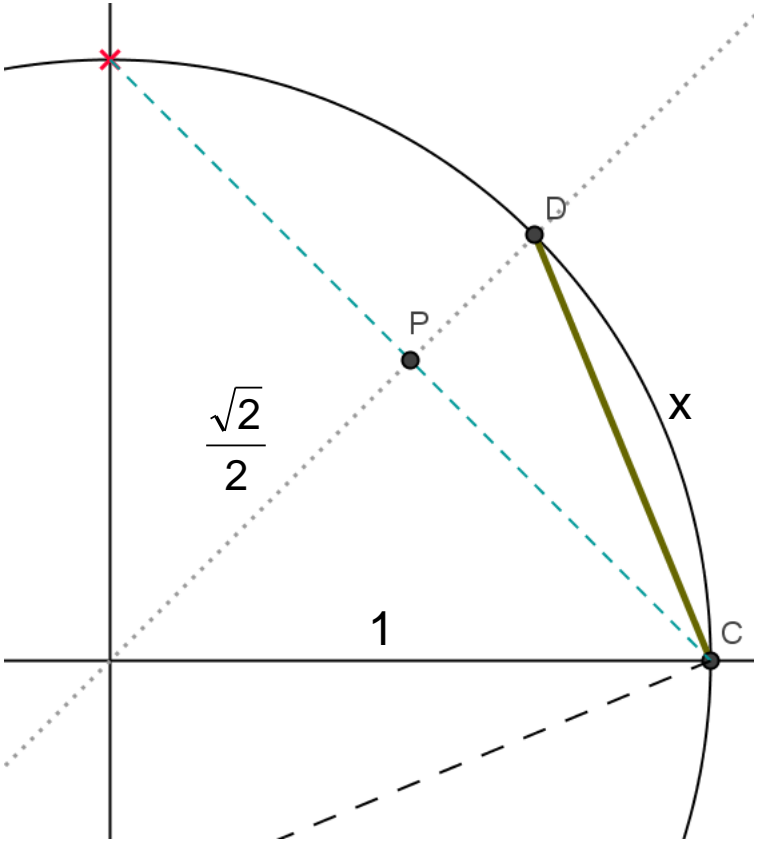

El ángulo PCD mide 22º 30’

$$\cos 22^{o}30' = \frac{\sqrt{2}/2}{x} \quad \Rightarrow \quad x = \frac{\sqrt{2}/2}{\cos 22^{o}30'}$$

$$\frac{\text{Radio}}{\text{Lado}} = \frac{1}{x} = \frac{\cos 22^{o}30'}{\sqrt{2}/2} = \sqrt{2}\cos 22^{o}30'$$

Proporción cordobesa

CÓMO DIVIDIR UN SEGMENTO EN PROPORCIÓN CORDOBESA

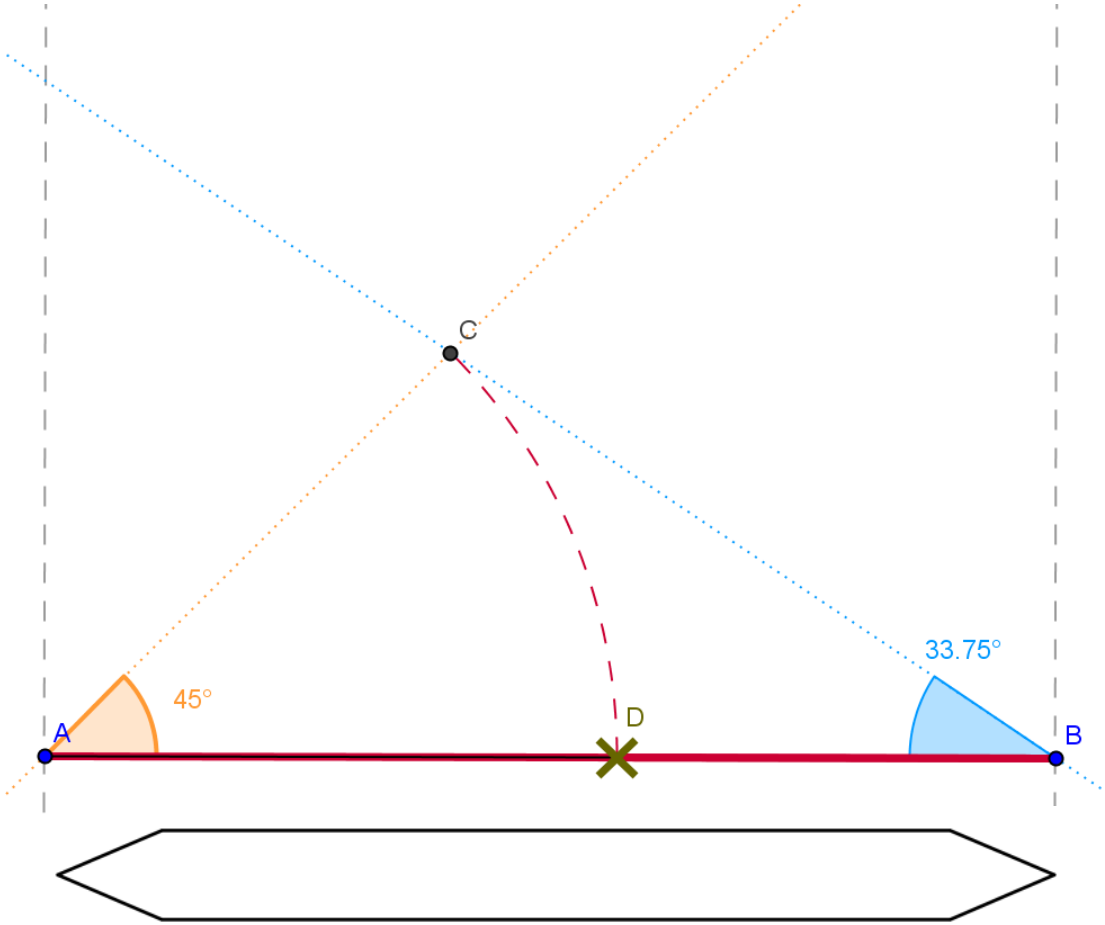

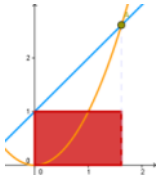

Proporción cordobesa

CÓMO CONSTRUIR UN RECTÁNGULO CORDOBÉS

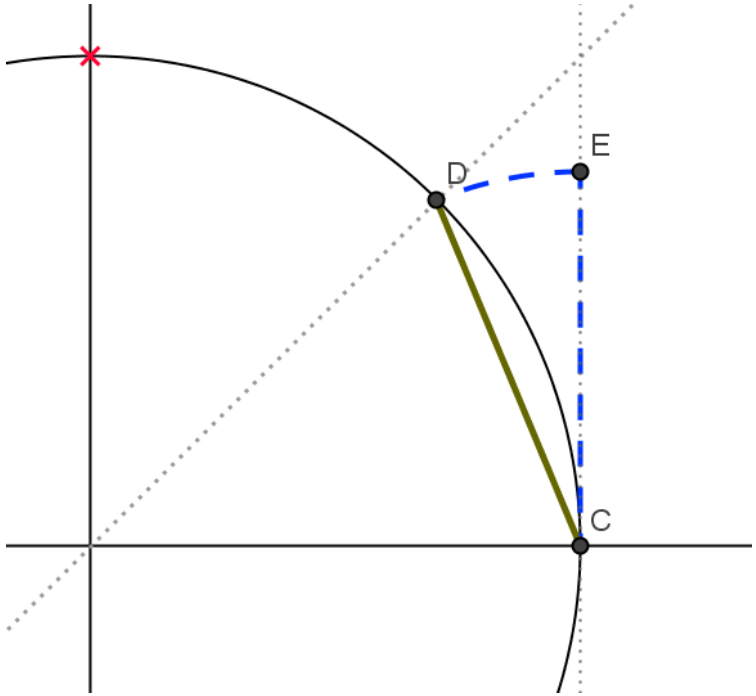

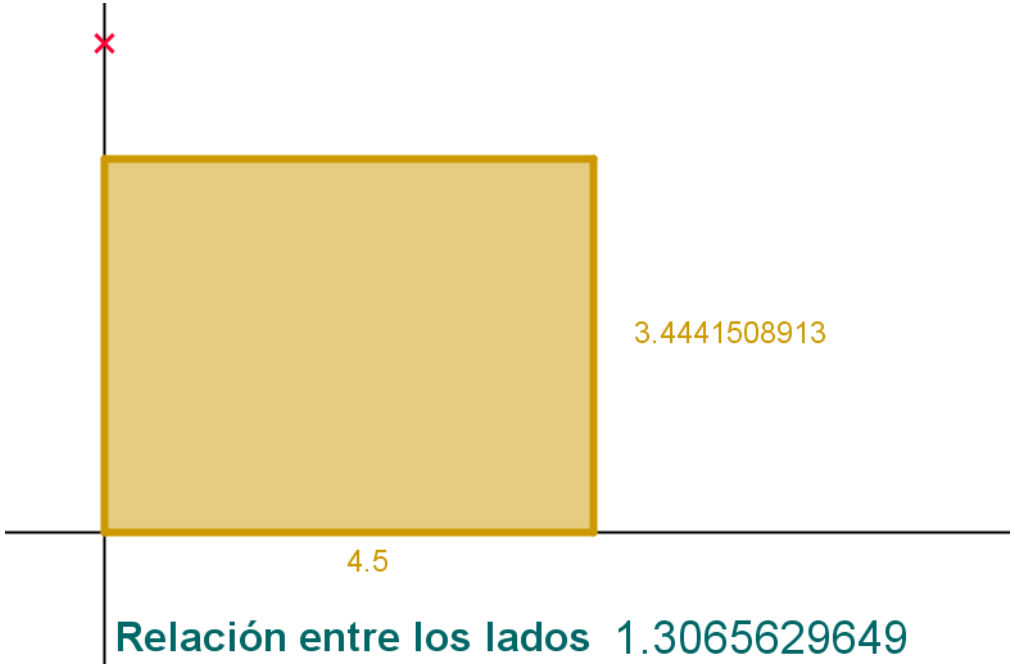

Proporción cordobesa

Se llamó así al ser encontrado por primera vez en la geometría de la Mezquita de Córdoba .

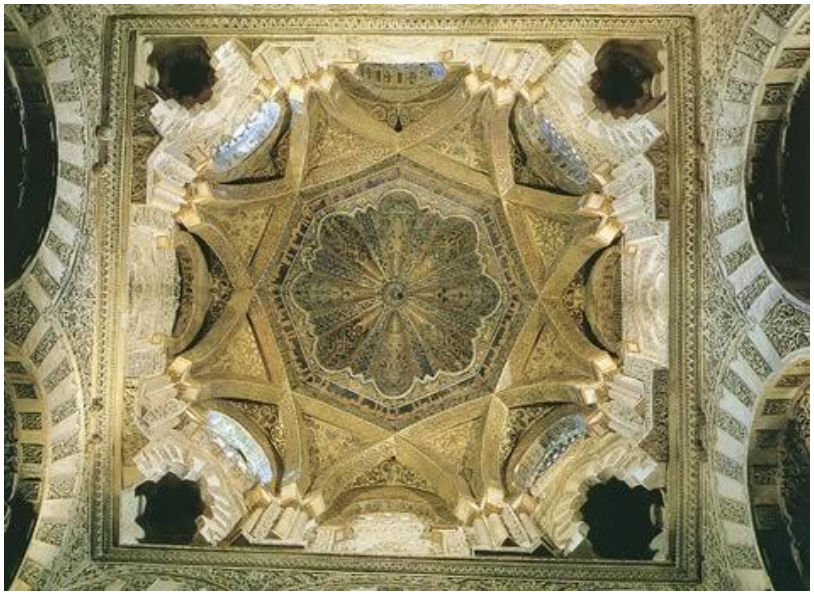

Mirab de la mezquita de Córdoba

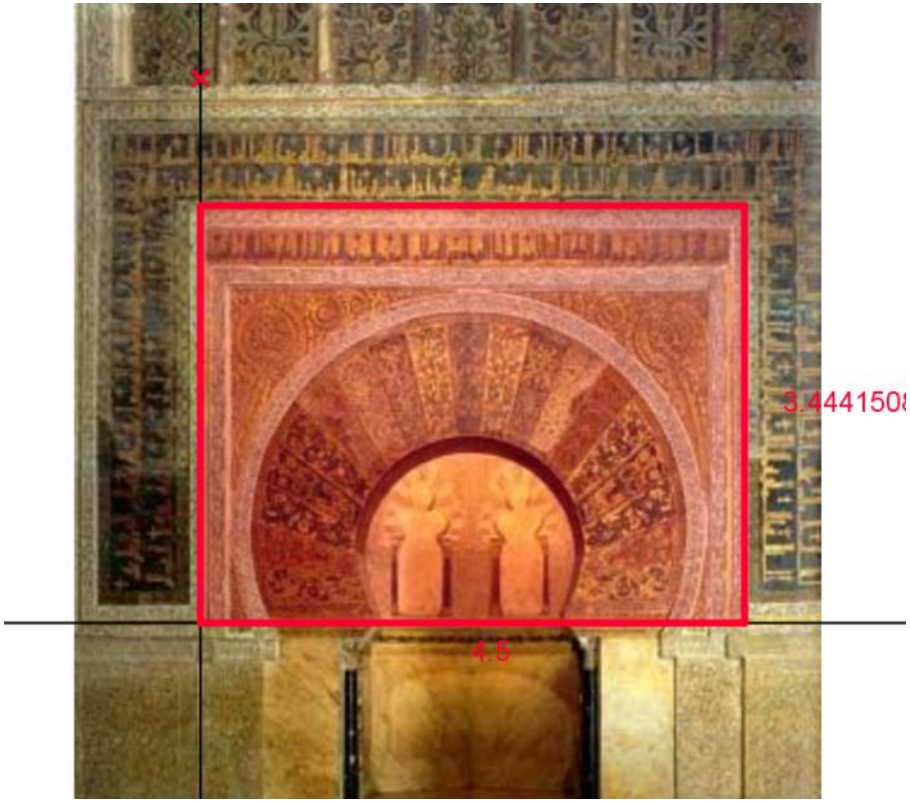

Proporción cordobesa

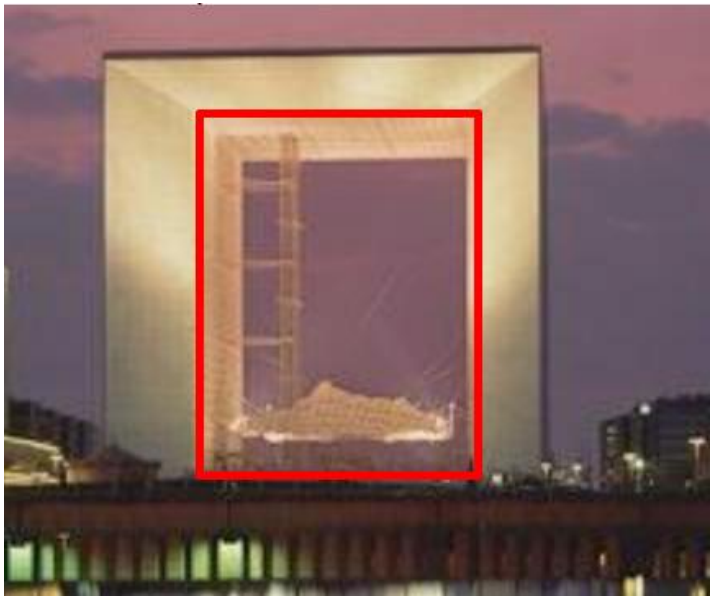

Arco de la Defensa, París

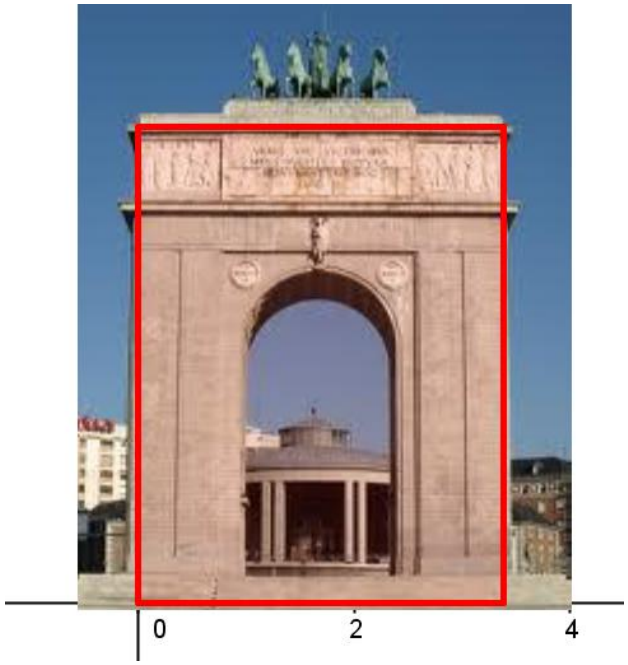

Arco de la Victoria, Madrid

Proporción de plata

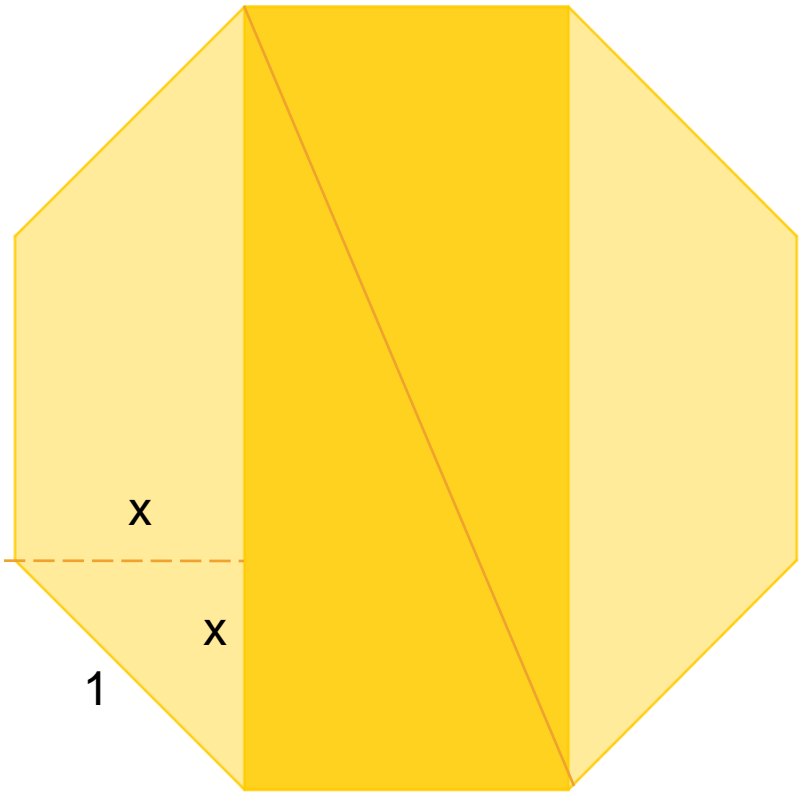

También en el octógono regular de lado 1

$$x^2 + x^2 = 1$$

$$x = \frac{1}{\sqrt{2}} = \frac{\sqrt{2}}{2}$$

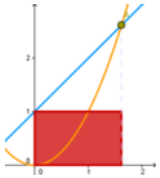

El lado del rectángulo sombreado es

$$1 + 2x = 1 + 2\frac{\sqrt{2}}{2} = 1 + \sqrt{2}$$

Proporción de plata

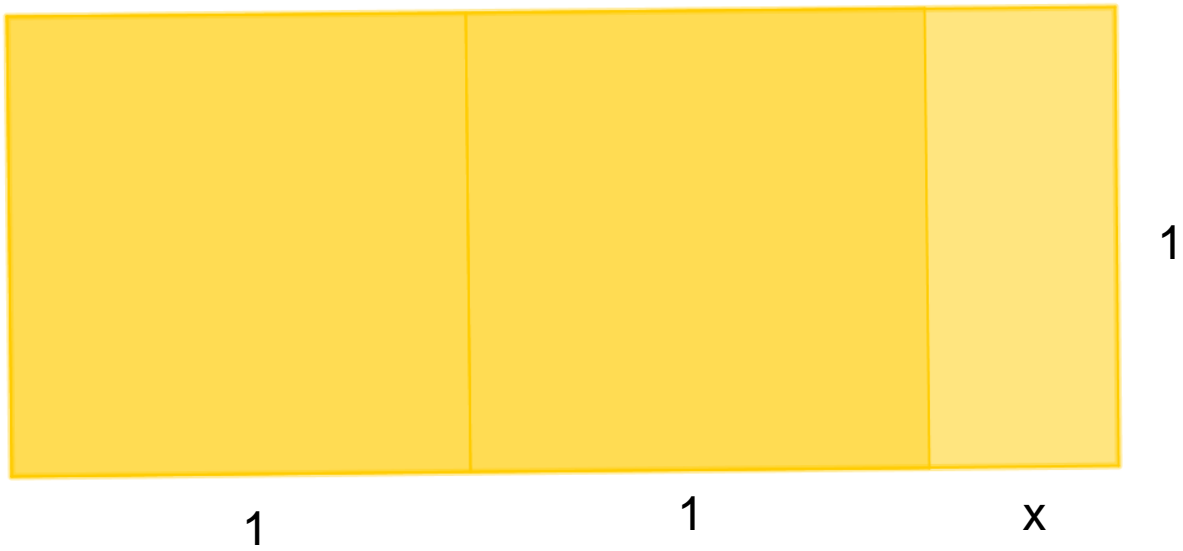

El número de plata es $\delta = 1 + \sqrt{2}$

$$\frac{1}{x} = \frac{2+x}{1}$$

$$1 = 2x + x^2$$

$$x = -1 + \sqrt{2}$$

$$\cancel{x = -1 - \sqrt{2}}$$

Por tanto el lado mayor del rectángulo es $1 + \sqrt{2}$

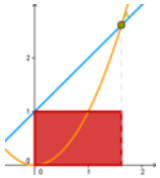

Si se extrae un cuadrado de un rectángulo raíz de dos, queda un rectángulo de plata

Proporción áurea

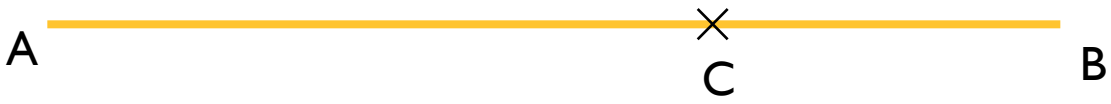

El todo es a la parte, como la parte al resto

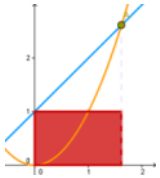

$$\frac{AB}{AC} = \frac{AC}{BC}$$

Si el segmento AC=x y el BC=1, entonces AB=x+1

$$\frac{x+1}{x} = \frac{x}{1} \quad \Rightarrow \quad x^2 = x+1 \quad \Rightarrow \quad x^2 - x - 1 = 0$$

Proporción áurea

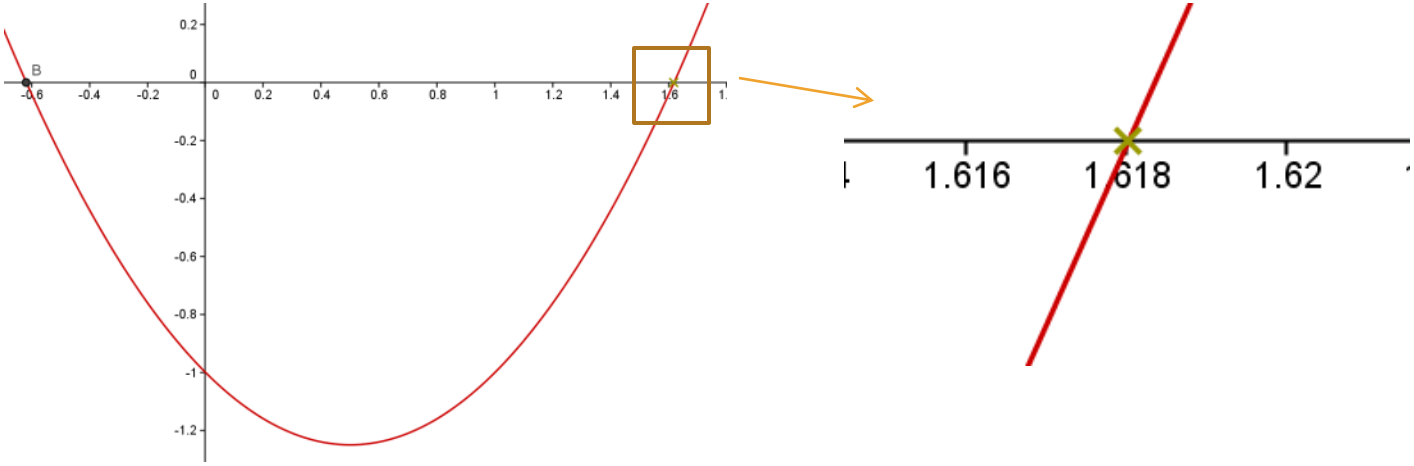

$$\frac{x+1}{x} = \frac{x}{1} \quad \Rightarrow \quad x^2 = x+1 \quad \Rightarrow \quad x^2 - x - 1 = 0$$

Resolviendo la ecuación se obtiene el valor positivo: $\phi = \dfrac{1+\sqrt{5}}{2}$

Cuyo valor aproximado es **1,61803…**

Proporción áurea

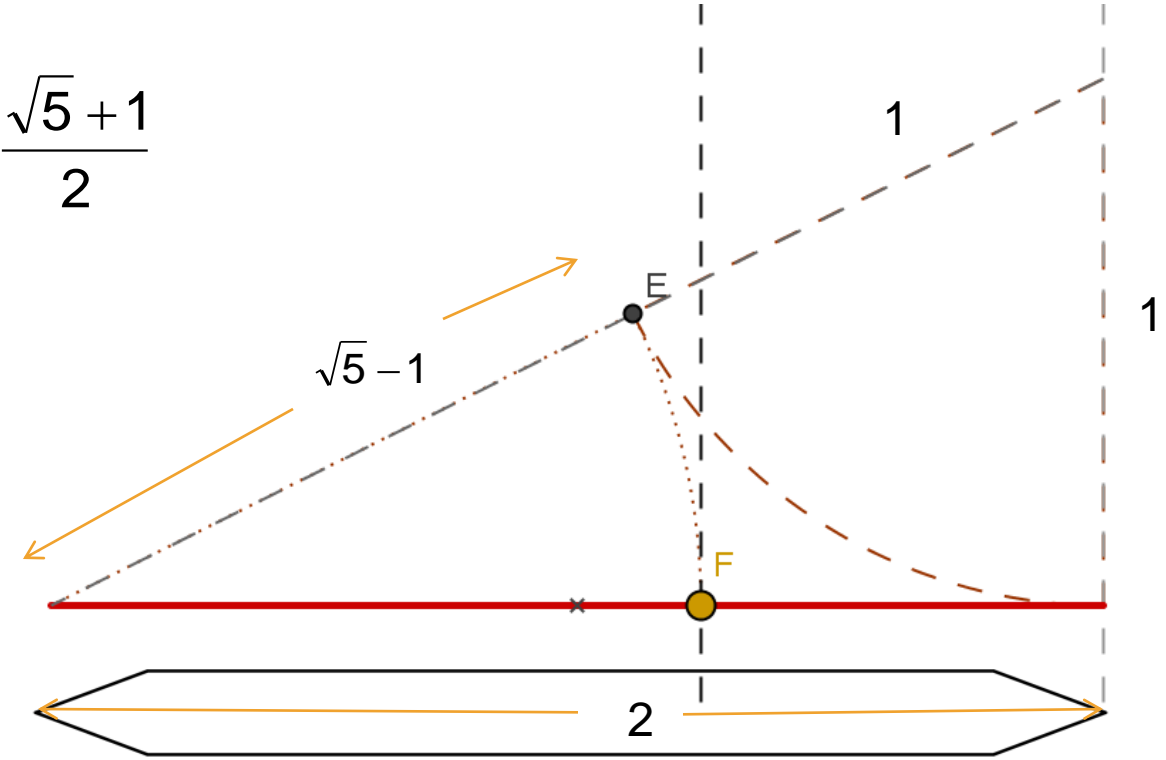

¿CÓMO CONSTRUIR UN RECTÁNGULO DE ESTAS PROPORCIONES?

$$\frac{2}{\sqrt{5}-1} = \frac{2(\sqrt{5}+1)}{4} = \frac{\sqrt{5}+1}{2}$$

Proporción áurea

¿CÓMO CONSTRUIR UN RECTÁNGULO DE ESTAS PROPORCIONES?

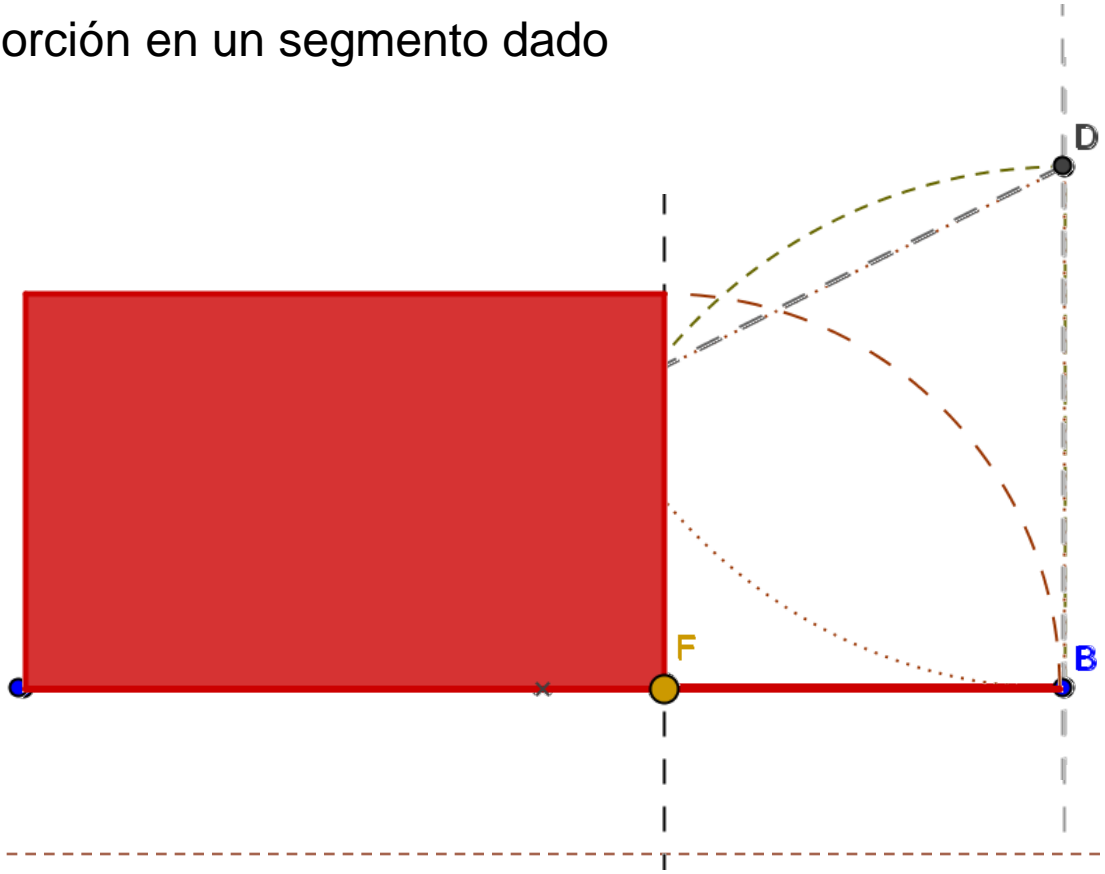

Buscando la proporción en un segmento dado

Proporción áurea

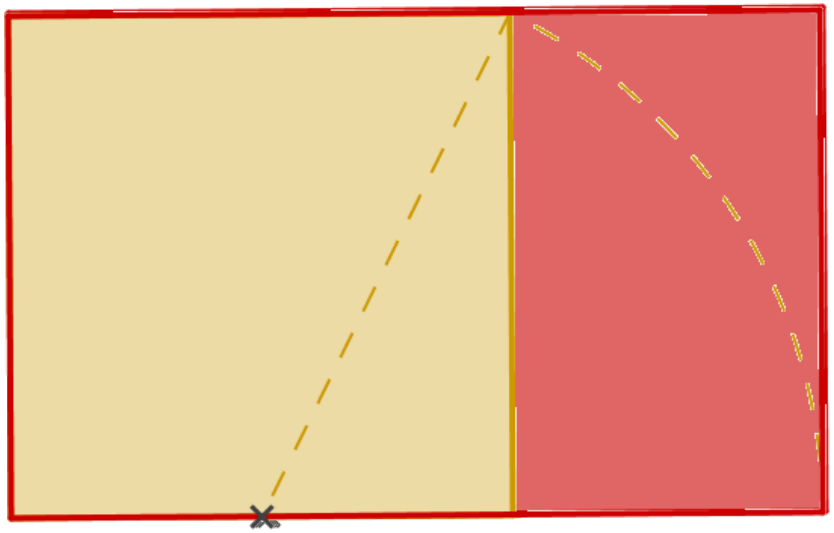

¿CÓMO CONSTRUIR UN RECTÁNGULO DE ESTAS PROPORCIONES?

- Primero, dibujamos un cuadrado y marcamos el punto medio de uno de sus lados. Luego, lo unimos con uno de los vértices del lado opuesto y llevamos esa distancia sobre el lado inicial, de esta manera obtenemos el lado mayor del rectángulo.

Proporción áurea

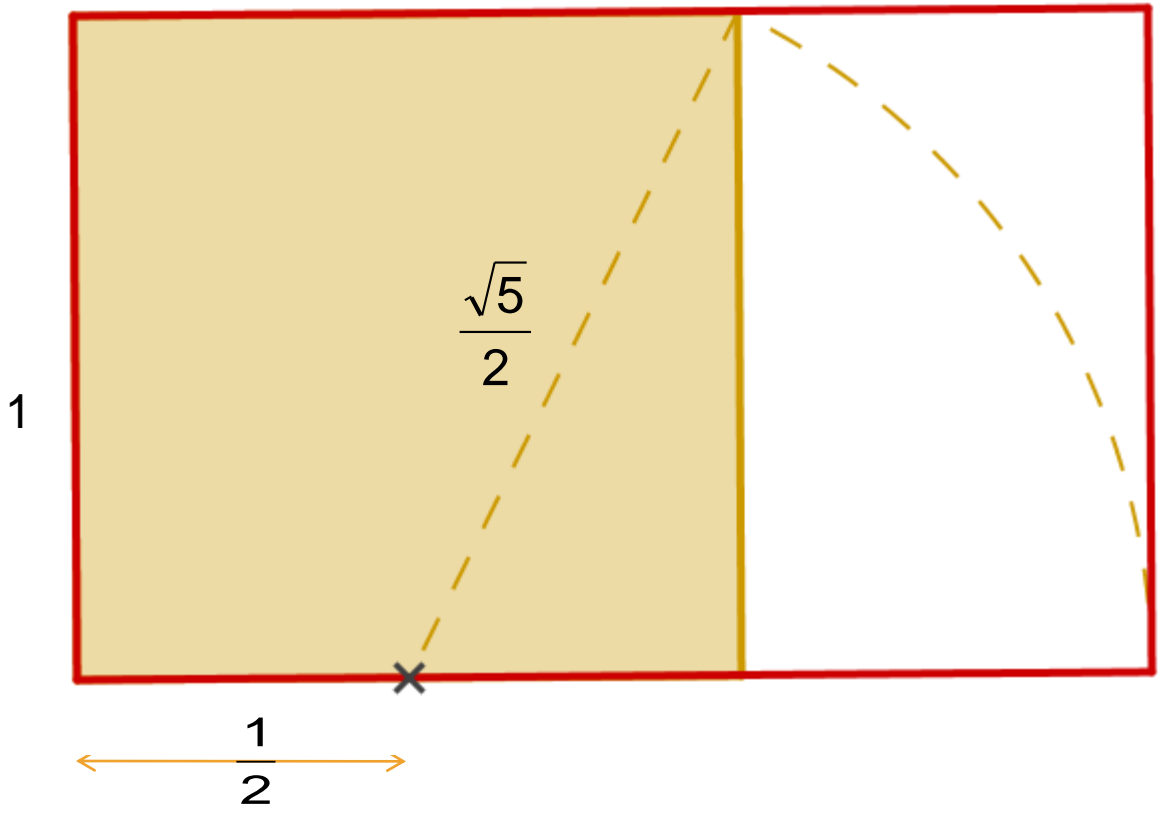

Otra forma de construirlo

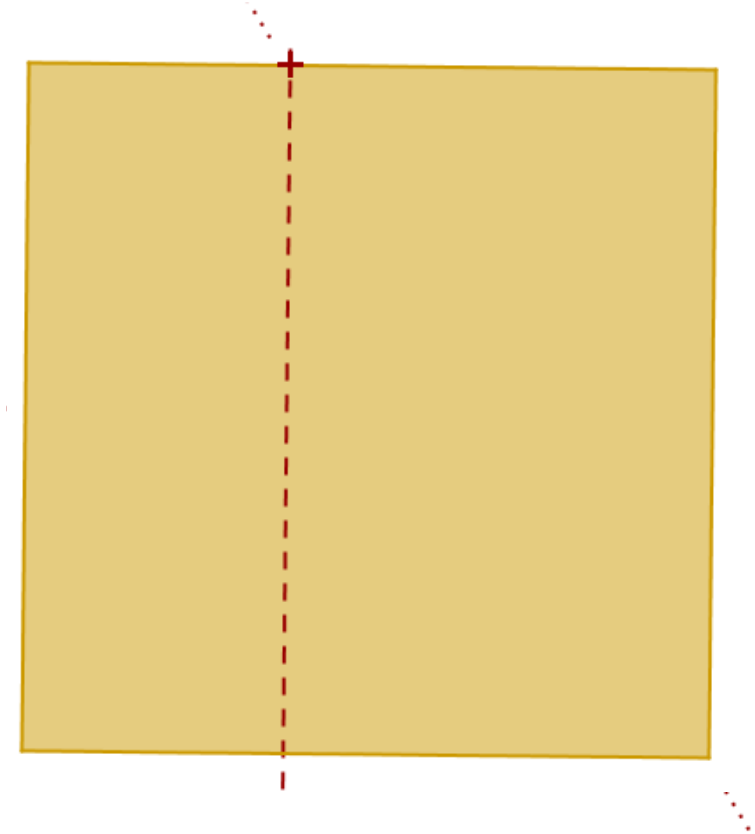

Papiroflexia

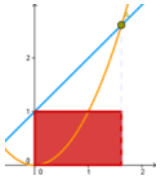

Proporción áurea

Otra forma de construirlo

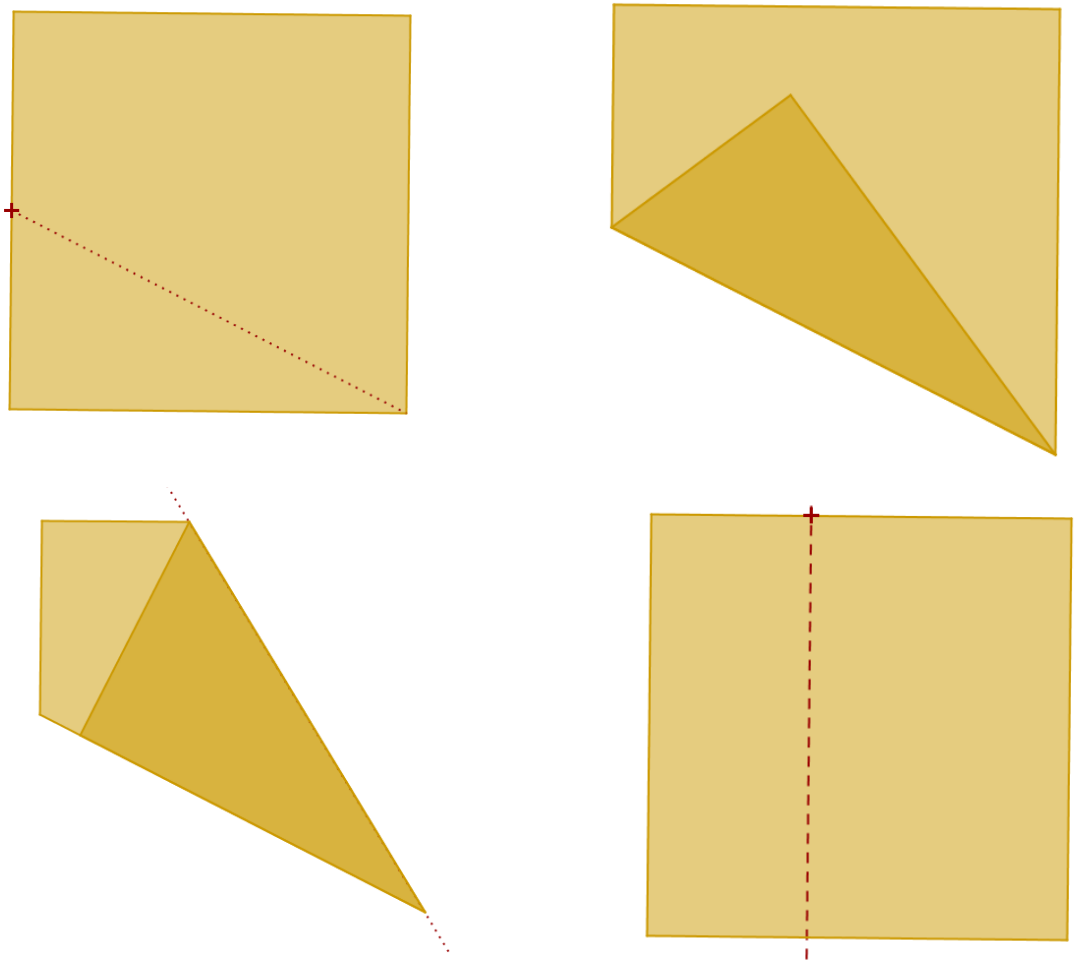

Papiroflexia

Proporción áurea

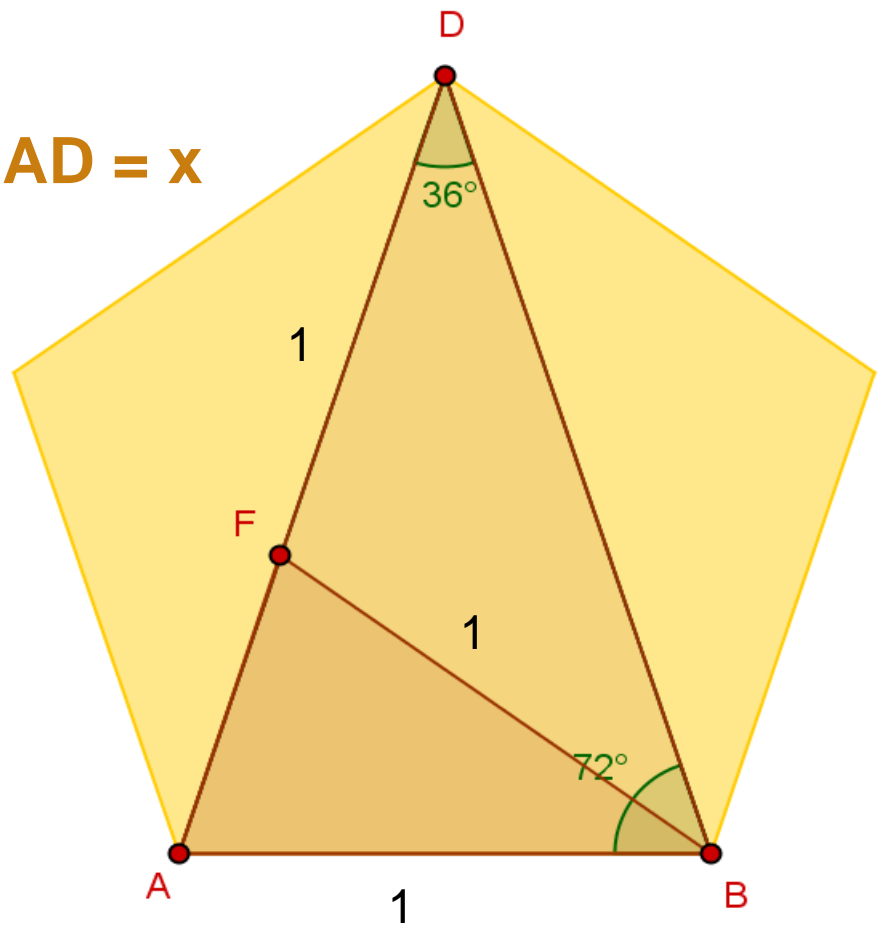

AD = x

Es la relación entre la diagonal y el lado de un pentágono regular

Los triángulos ABD y AFB son isósceles y semejantes

$$\frac{x}{1} = \frac{1}{x-1}$$

$$x^2 - x = 1$$

$$x^2 - x - 1 = 0$$

Proporción áurea

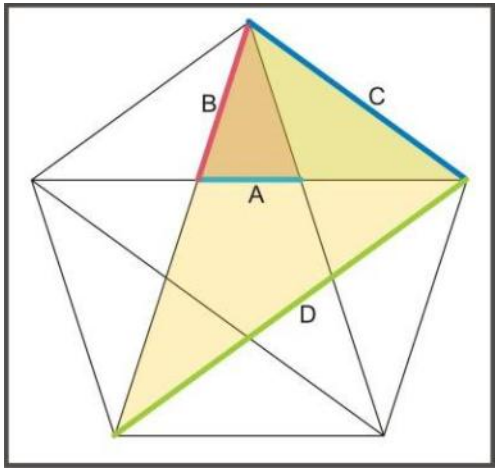

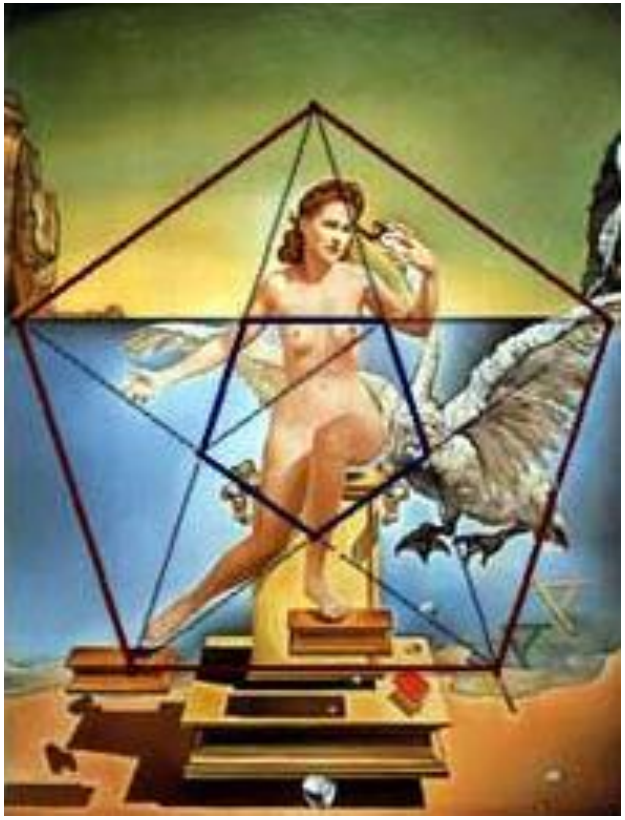

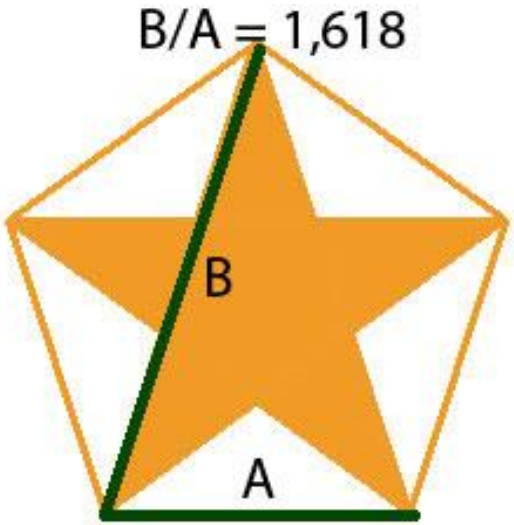

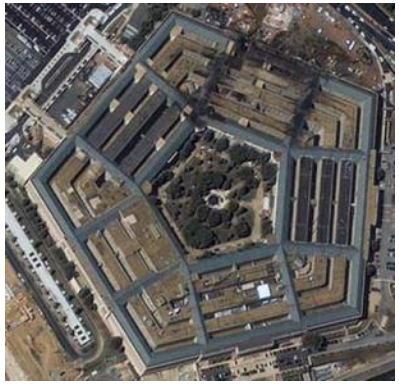

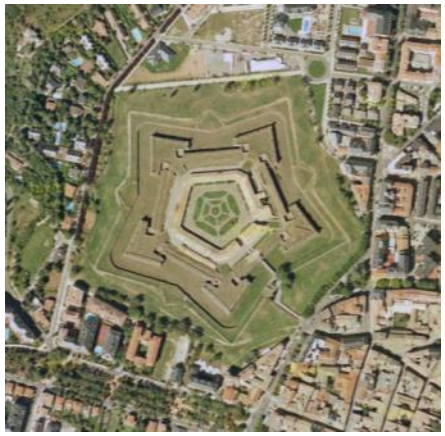

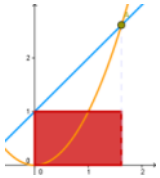

Proporción áurea

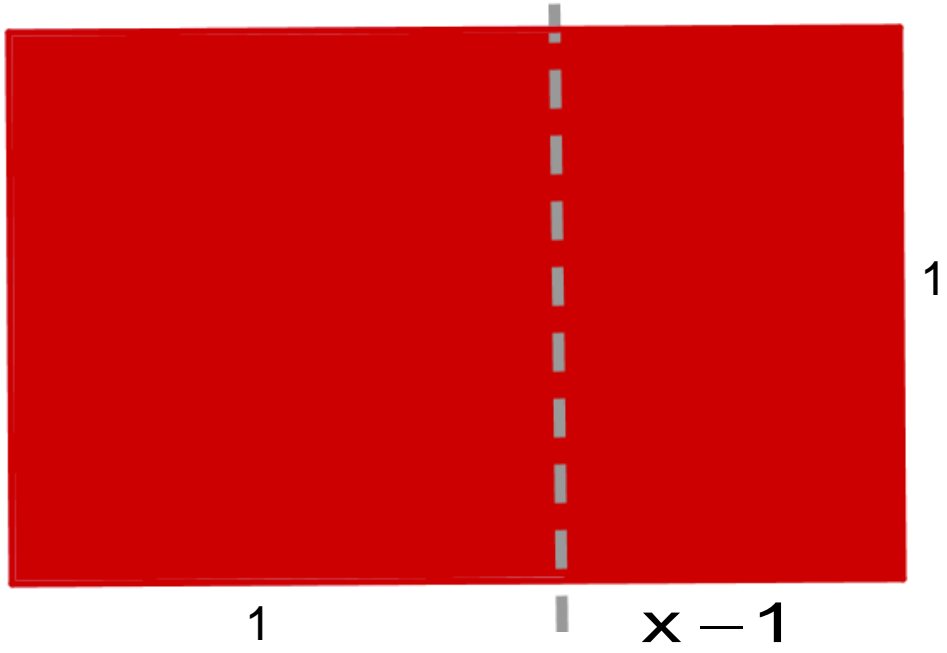

El rectángulo áureo tiene la propiedad de que al quitar el mayor cuadrado posible, el rectángulo que queda es semejante al inicial.

$$\frac{x}{1} = \frac{1}{x-1}$$

$$x^2 - x - 1 = 0$$

Proporción áurea

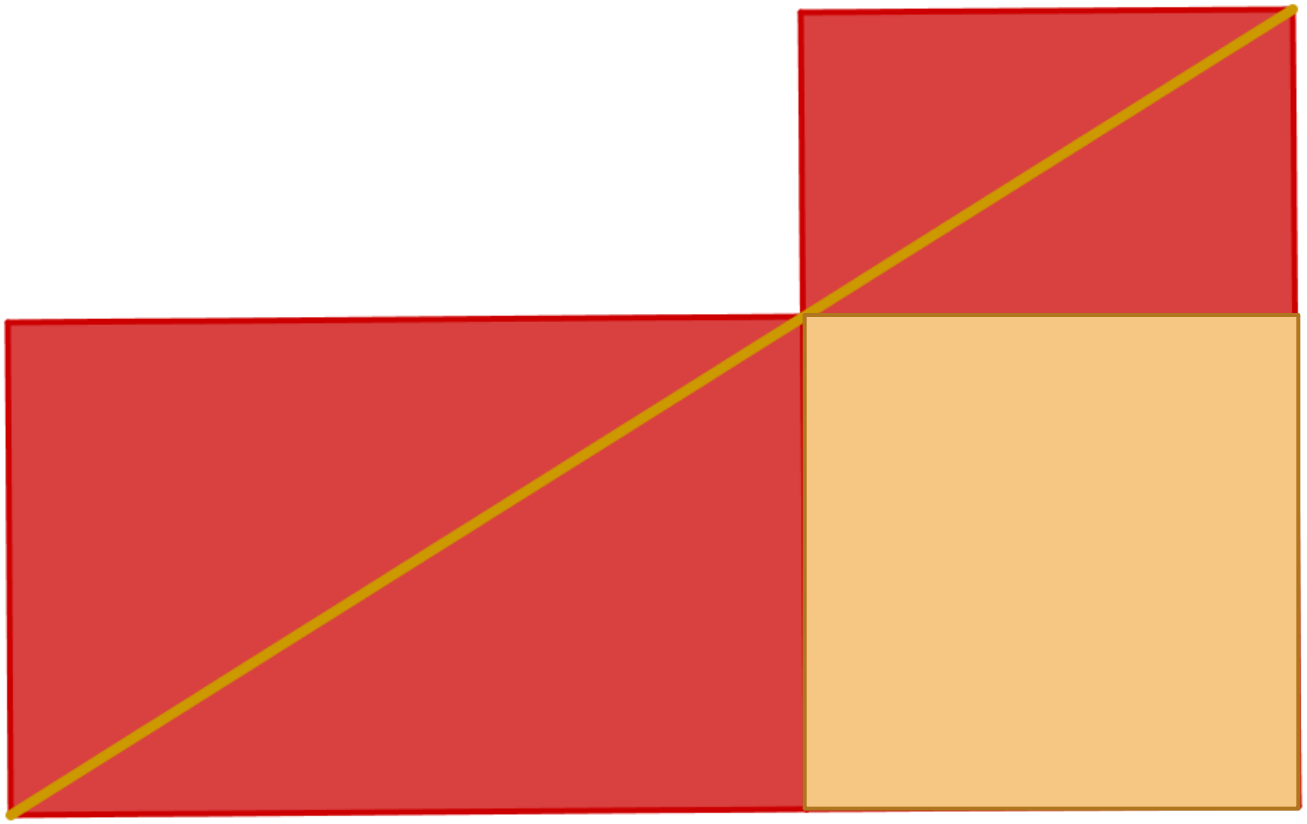

¿Cómo comprobar que un rectángulo es áureo?

Proporción áurea

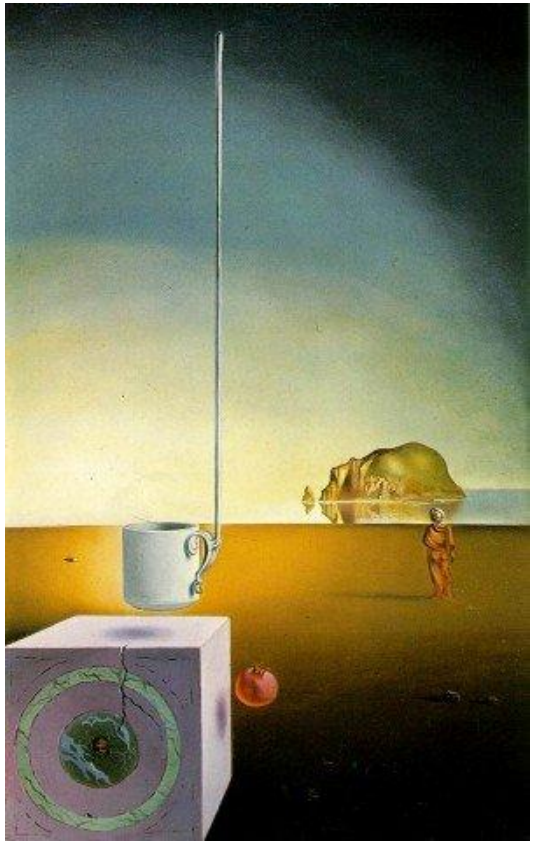

Repitiendo el proceso de quitar un cuadrado…

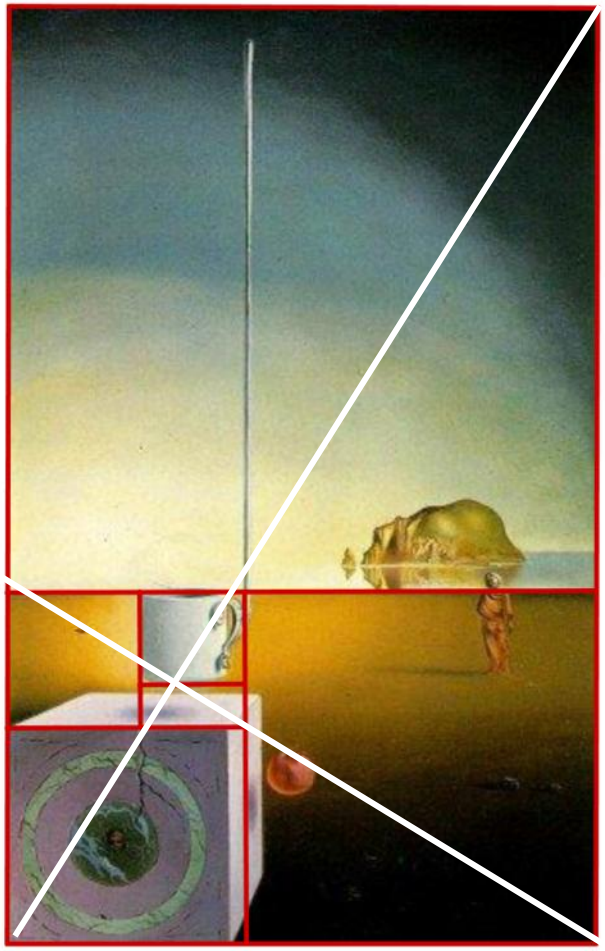

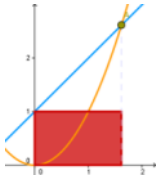

Taza gigante volante con anexo inexplicable de cinco metros de longitud.
(1944-1945)

Salvador Dalí
(1904-1989)

Proporción áurea

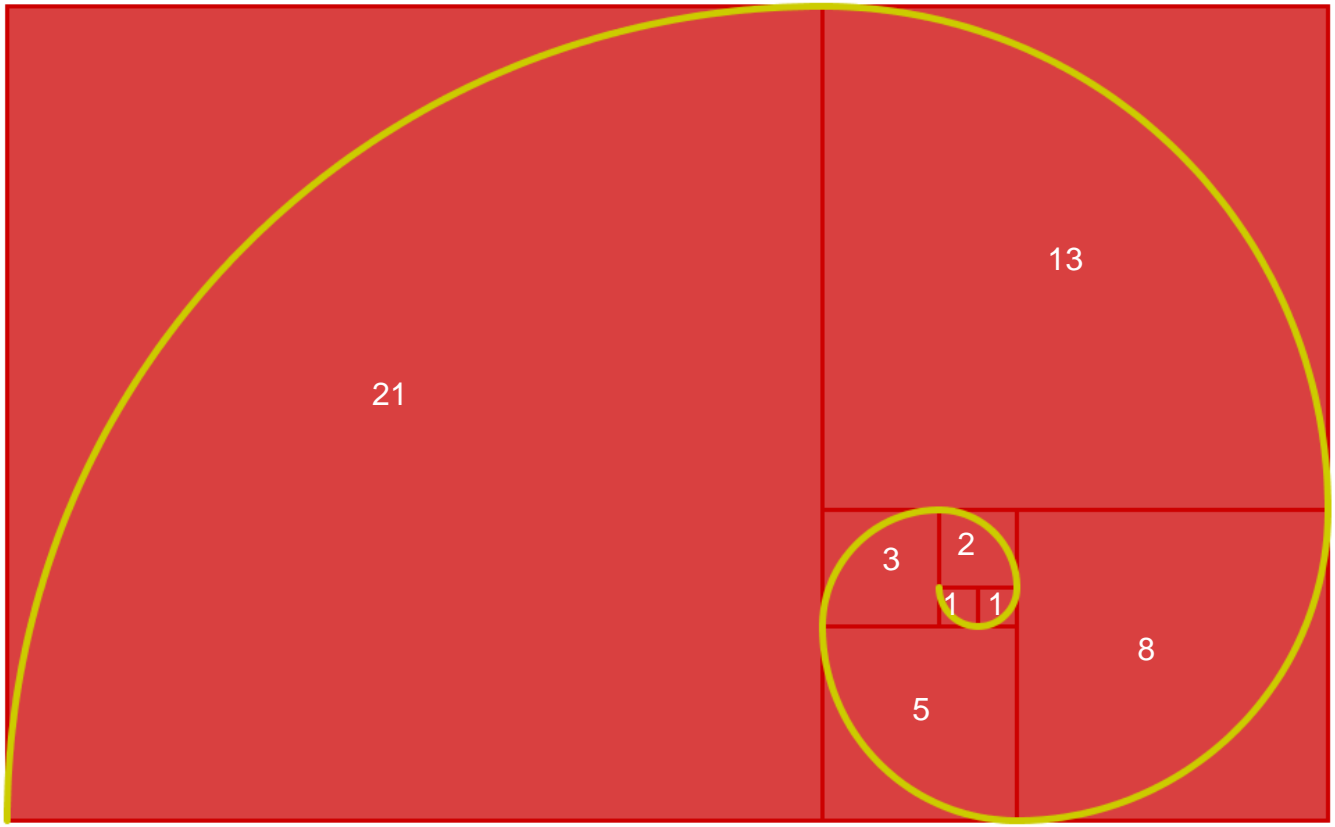

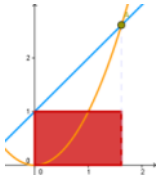

Podemos llegar a una construcción similar de rectángulos con un proceso inverso:

Proporción áurea

La sucesión de Fibonacci y el número áureo

1, 1, 2, 3, 5, 8, 13, 21, 34, 55, 89, ...

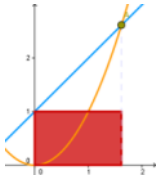

Proporción áurea

La sucesión de Fibonacci y el número áureo

$$
\begin{aligned}
1 &: 1 = 1 \\
2 &: 1 = 2 \\
3 &: 2 = 1´5 \\
5 &: 3 = 1´66666666 \\
8 &: 5 = 1´6 \\
13 &: 8 = 1´625 \\
21 &: 13 = 1´6153846.... \\
34 &: 21 = 1´6190476.... \\
55 &: 34 = 1´6176471.... \\
89 &: 55 = 1´6181818....
\end{aligned}
$$

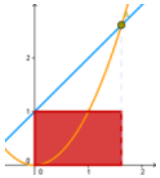

Proporción áurea

Podemos construir rectángulos cuyos lados sean términos consecutivos de la sucesión de Fibonacci

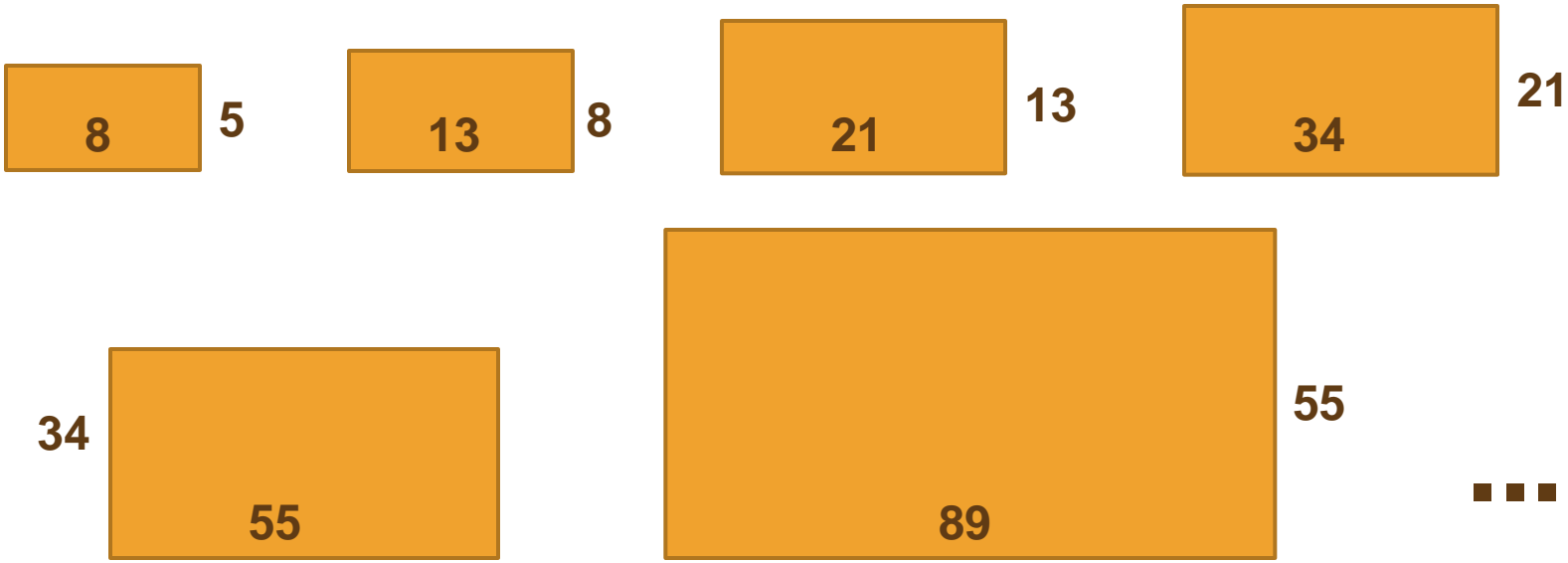

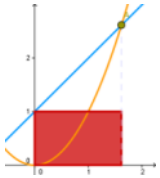

1, 1, 2, 3, 5, 8, 13, 21, 34, 55, 89, ...

Para terminar

Un cortometraje inspirado en números, la geometría sagrada y la naturaleza.

Realizado por Cristóbal Vila.

De Etérea Estudios

Zaragoza

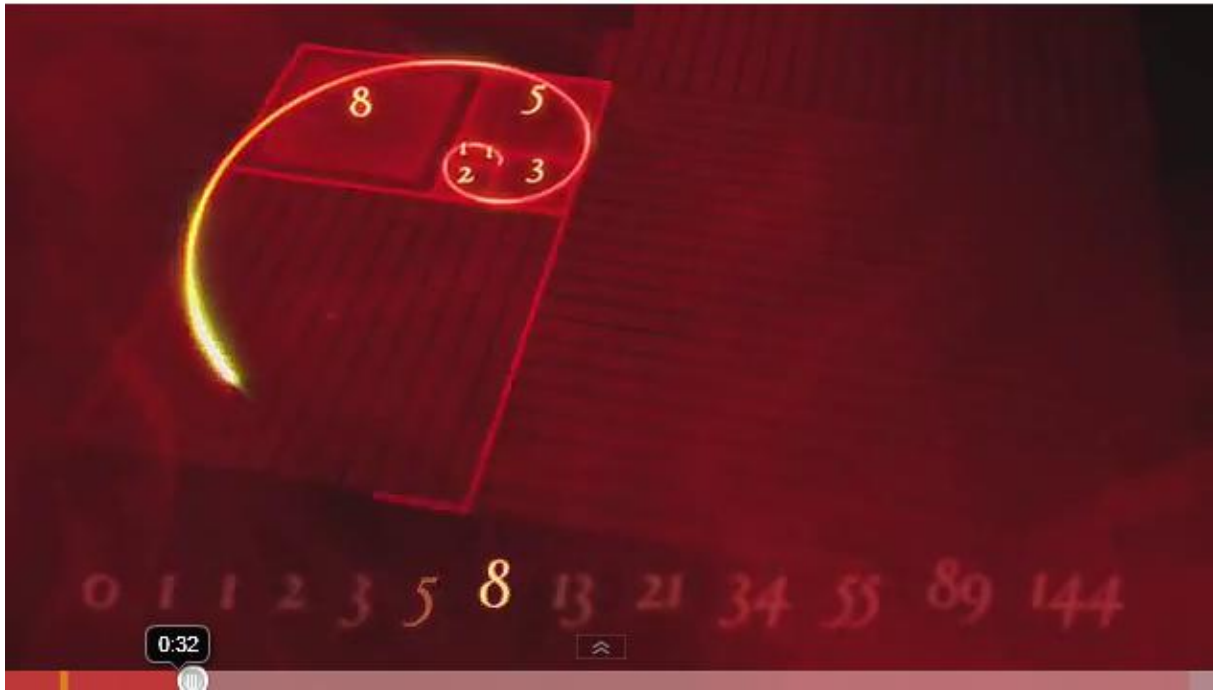

http://www.youtube.com/watch?v=ME-bLr7mGL4

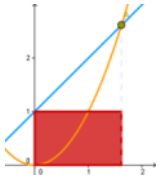

Bibliografía

- FERNÁNDEZ I., REYES E. *Geometría del hexágono y el octógono*. Proyecto Sur de ediciones. Granada, 2003

- VVAA. *Papiroflexia y Matemáticas*, Revista 1, nº 53. Editorial Grao, 2010

- VVAA. *La proporción: arte y matemáticas*. Biblioteca de UNO. Editorial Grao, 2009

- SKINNER S. *Geometría Sagrada*. Gaia Ediciones. Madrid, 2007

-CORBALÁN F. *La proporción áurea*. Colección El mundo es matemática. RBA editores, 2010

-Sobre el video:
http://www.etereaestudios.com/docs_html/nbyn_htm/about_index.htm